V.Ģ.Balodis vbalodis@lanet.lv

# zieds

*flos*

Ābele G., A. Piterāns, 1982.

Augstāko augu sistemātikas praktikums.

Rīga, Zvaigzne, 222 lpp.

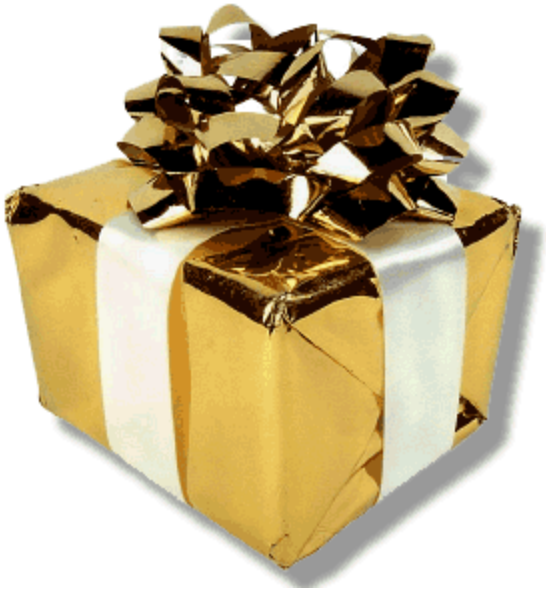

dāvana

**Konspekts_zieds.pdf**

# 8.

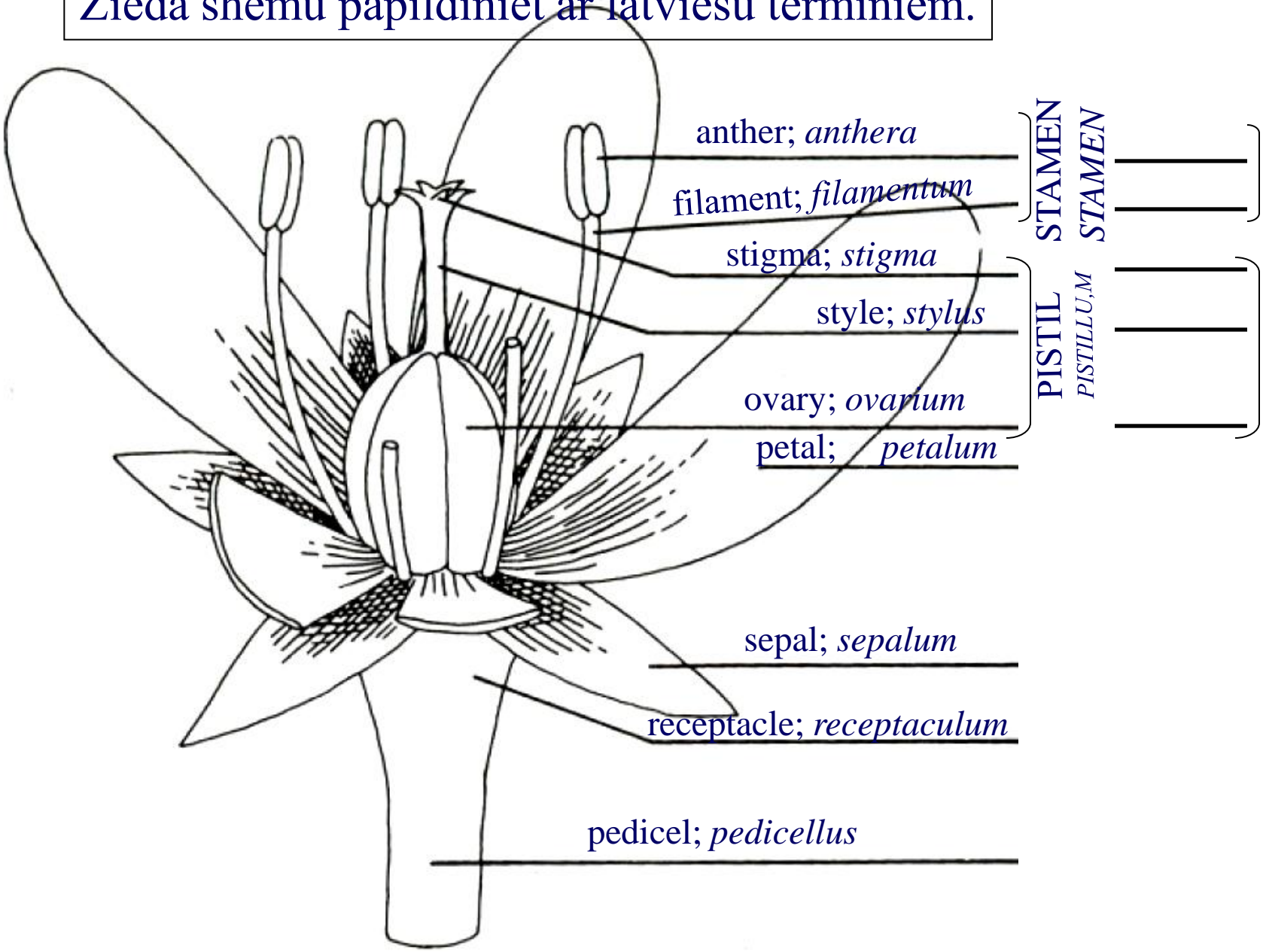

uzdevums. ZIEDA UZBŪVE.

Zieda shēmu papildiniet ar latviešu terminiem.

# Ginecejs; placentācija

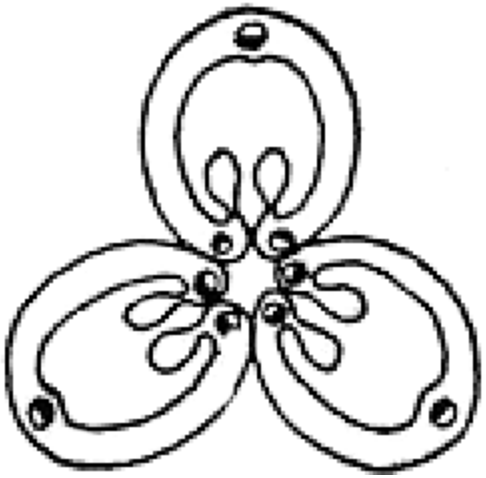

apokarps

parietāla

# Ginecejs; placentācija

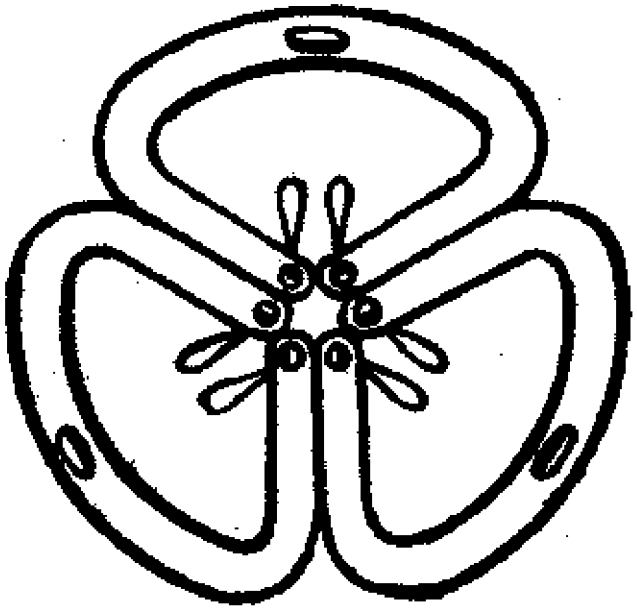

sinkarps

stūru

# Ginecejs; placentācija

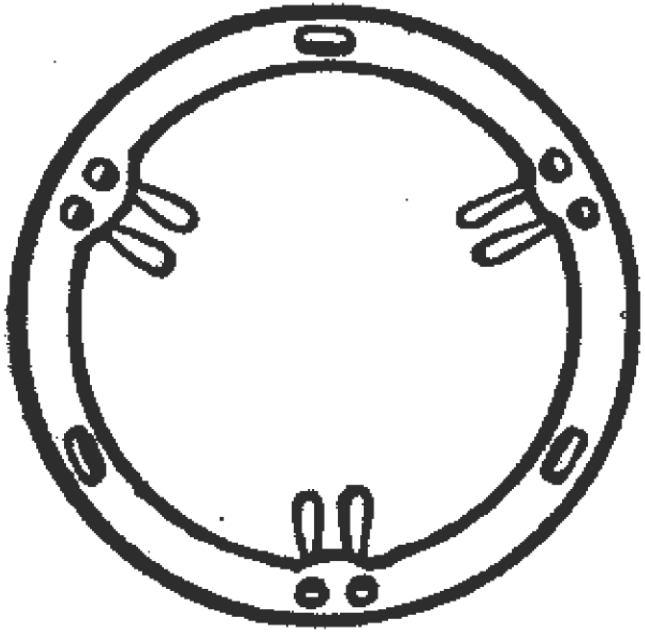

parakarps

parietāla

# Ginecejs; placentācija

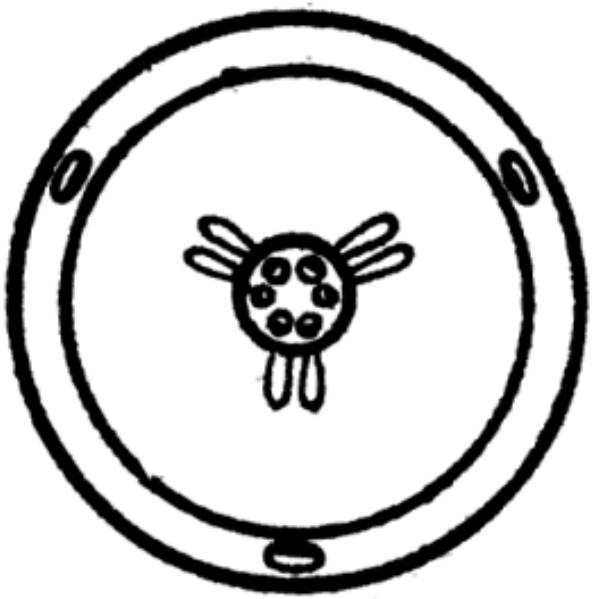

lizikarps

centrāla

# Ginecejs; placentācija

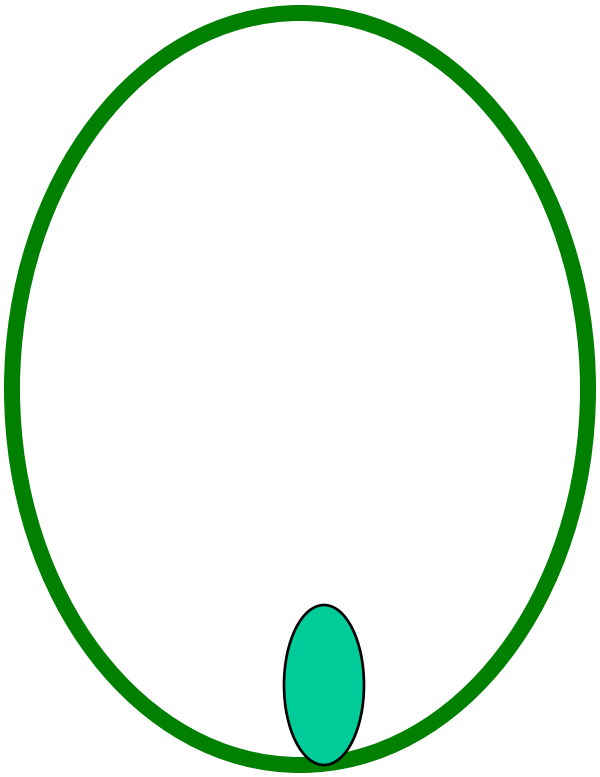

lizikarps

bazāla

9.uzdevums. GINECEJA un PLACENTĀCIJAS TIPS.
Pagatavojiet sēklotnes šķērsgriezumu un nosakiet pētāmā zieda gineceja un placentācijas tipu.
Ieskenējiet sēklotnes šķērsgriezumu (1200 dpi), norādiet sēklaizmetņu un septu (ja tās ir) atrašanās vietas.

# Zieda diagramma

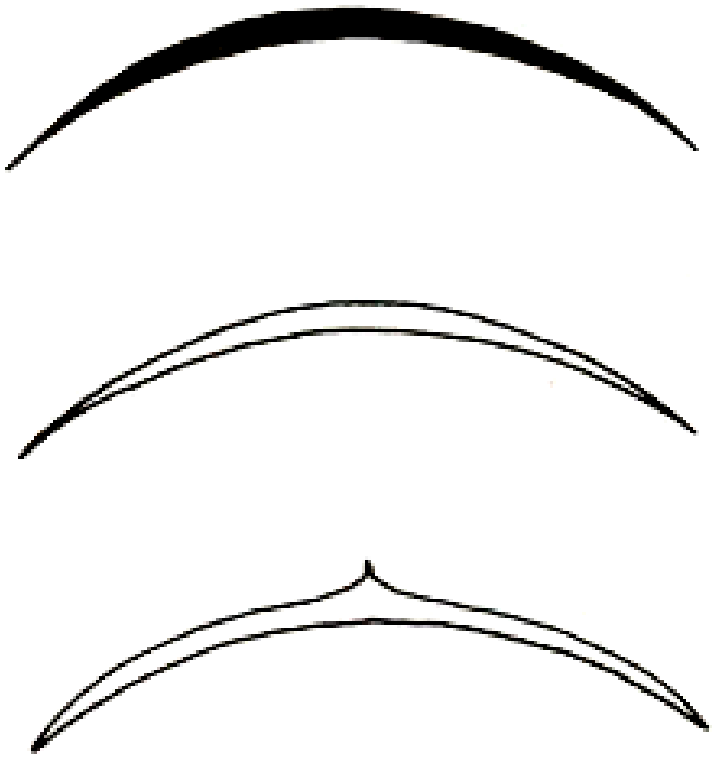

Bract
augšlapa

Sepal
kauslapa

Petal
vainaglapa

# Zieda diagramma

∞ Stamen
putekšlapa

✳ Staminode
staminodija

● Nectary nektārijs

# Zieda diagramma

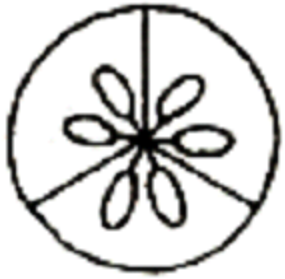

Augšēja sēklotne,
3 augļlapas,
stūru placentācija

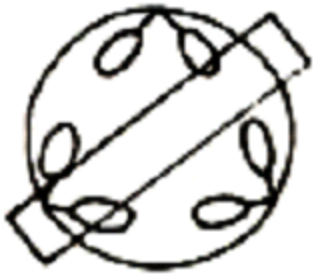

Apakšēja sēklotne,
3 augļlapas,
parietāla placentācija

# Zieda diagramma

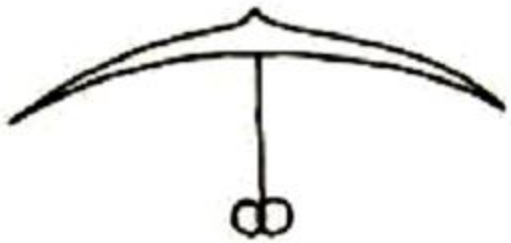

saaugušas atšķirīgas zieda daļas
(šeit putekšņlapas un vainaglapas)

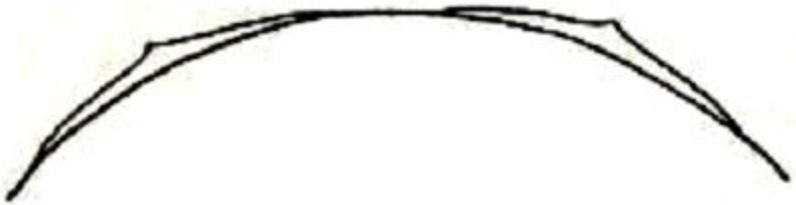

saauguši viena gredzena elementi
(šeit divas vainaglapas)

10.uzdevums. ZIEDA DIAGRAMMA.

Pēc zieda diagrammas uzrakstiet zieda formulu.

Norādiet gineceja un placentācijas tipu.

Pievienojiet auga attēlu un pierakstiet dzimtu, kam augs pieder.

V.Ģ.Balodis vbalodis@lanet.lv

# ziedkopa

# *inflorescentia*

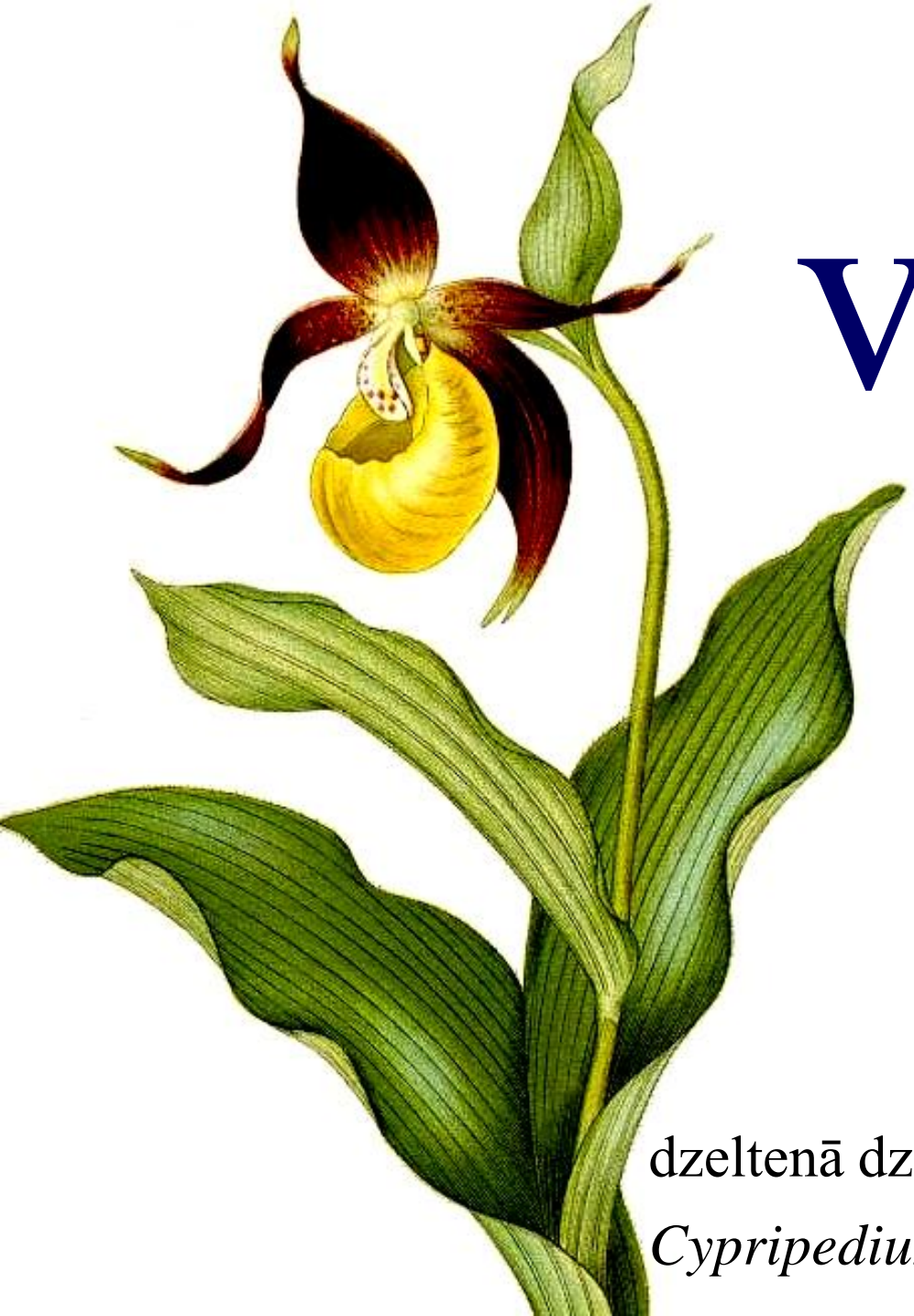

# vientuļš zieds

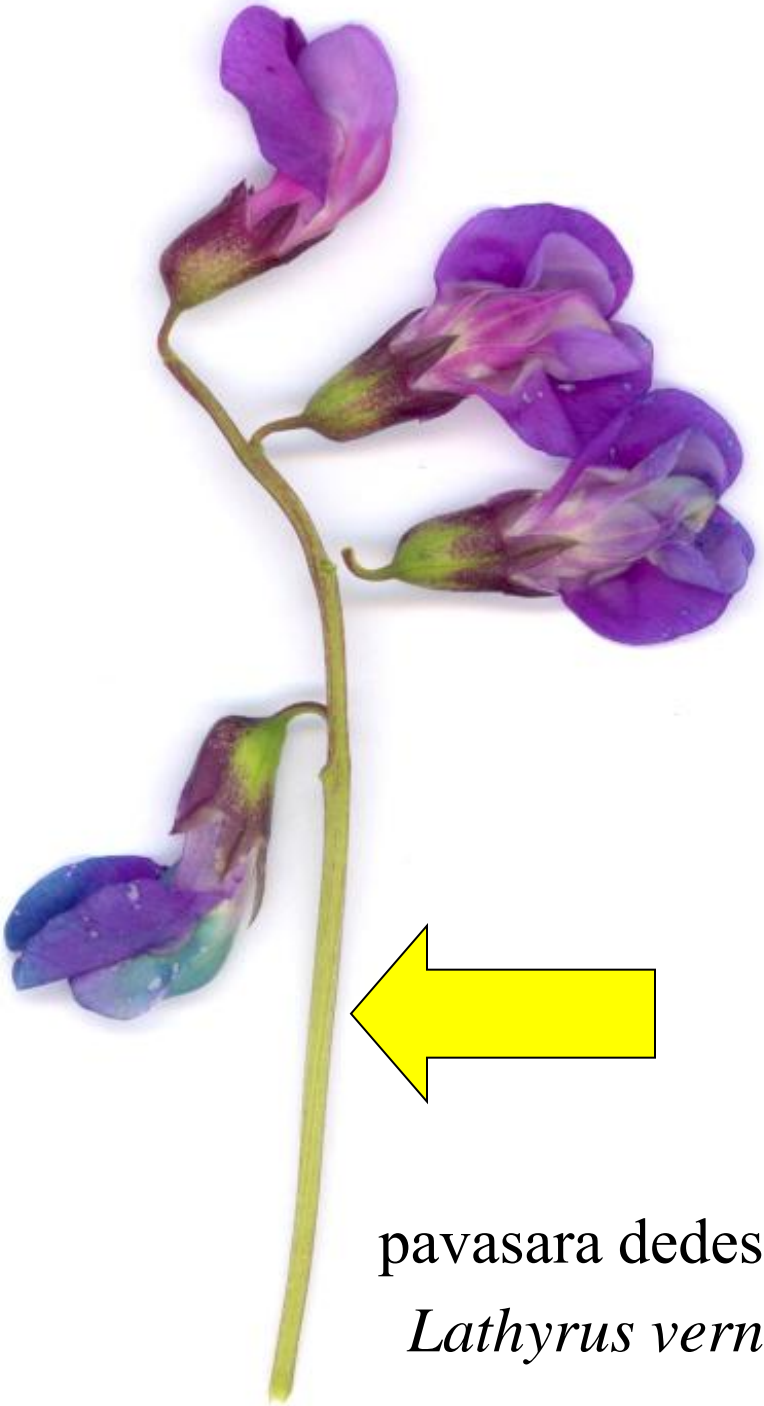

dzeltenā dzegužkurpīte

*Cypripedium calceolus*

*pedunculus*

# ziednesis

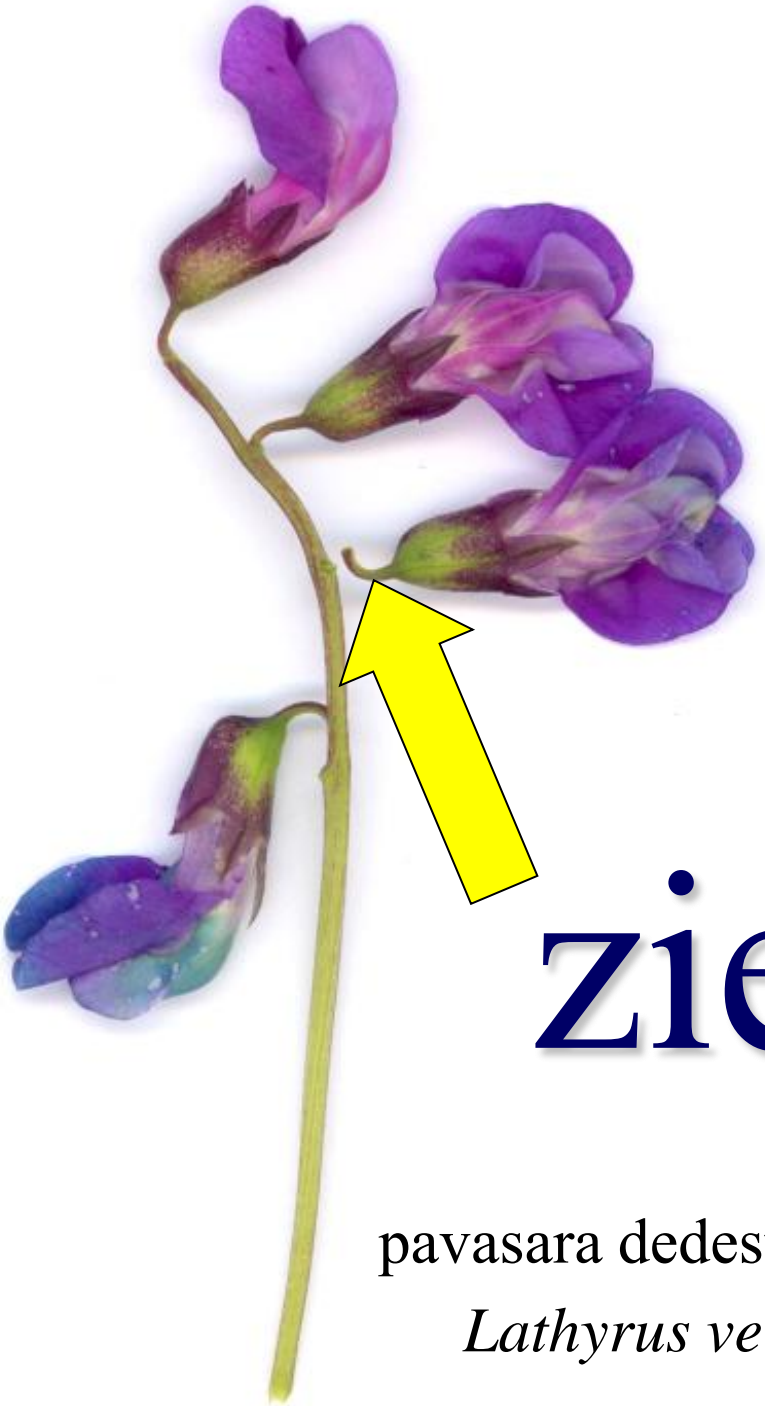

pavasara dedestiņa

*Lathyrus vernus*

*pedicellus*

# ziedkāts

pavasara dedestiņa

*Lathyrus vernus*

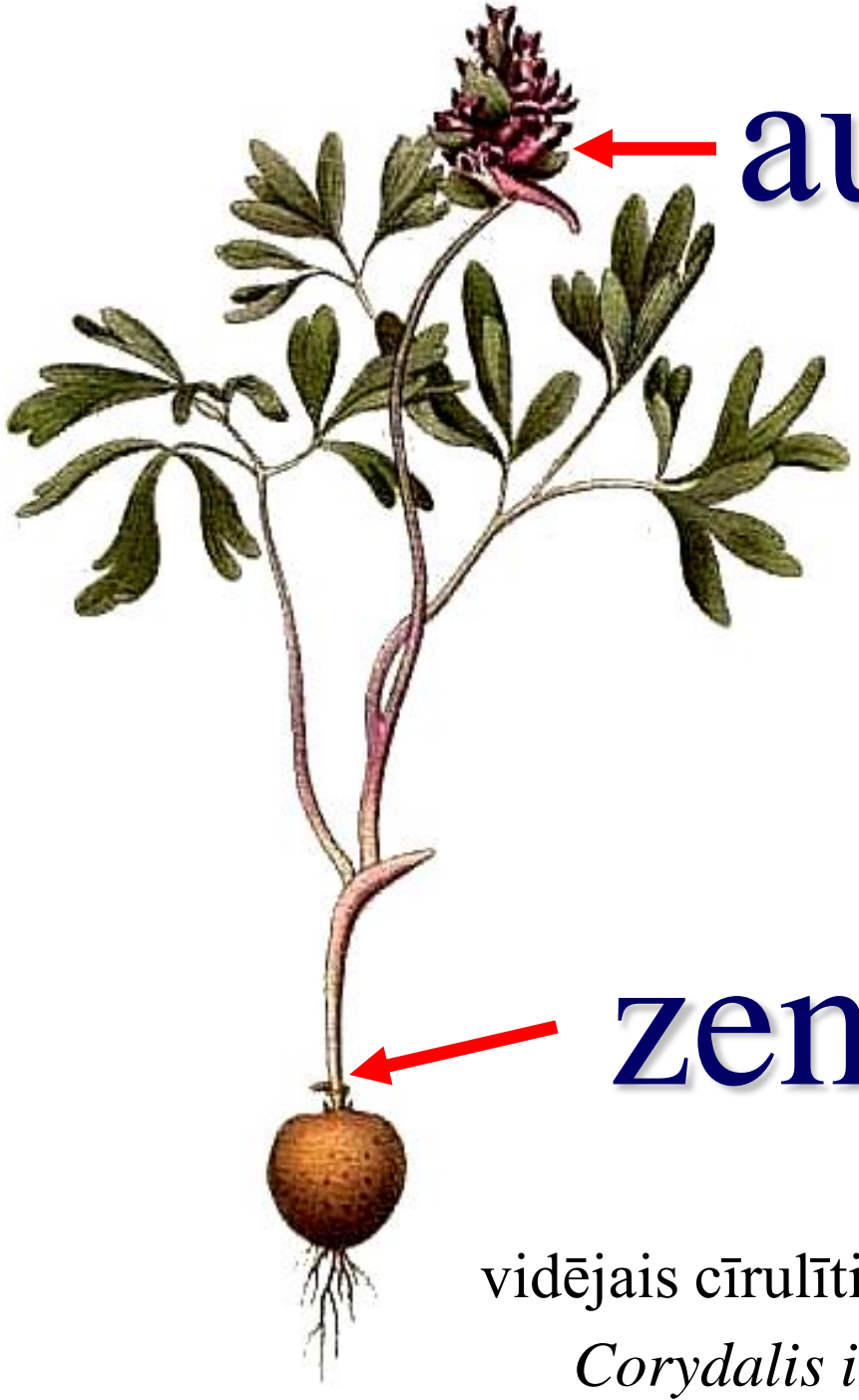

augšlapas

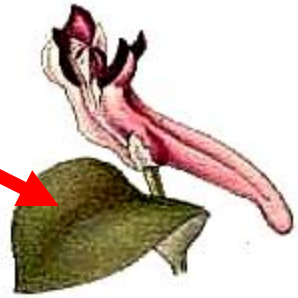

vidējās (īstās) lapas

zemlapas

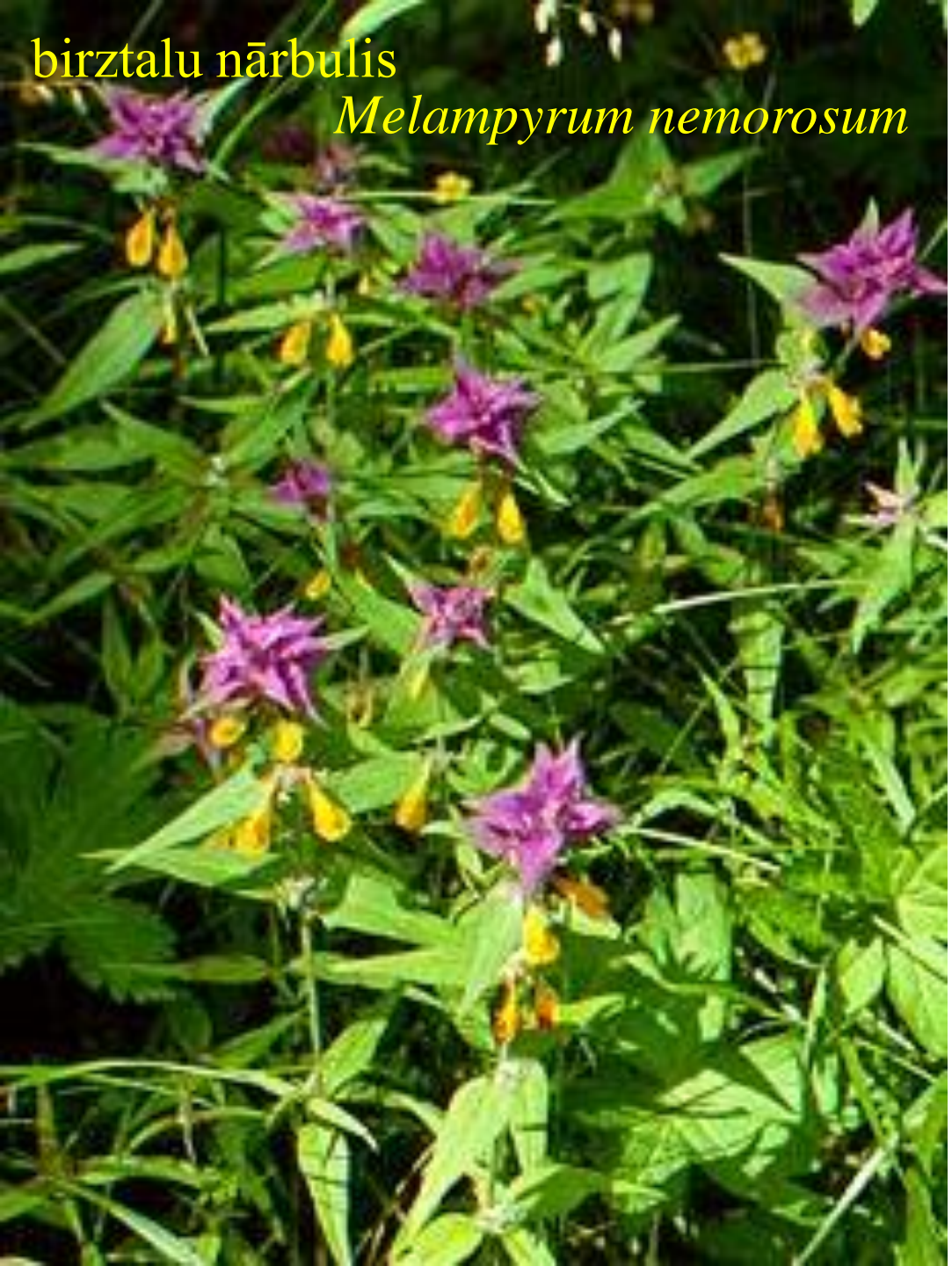

vidējais cīrulītis

*Corydalis intermedia*

# augšlapas

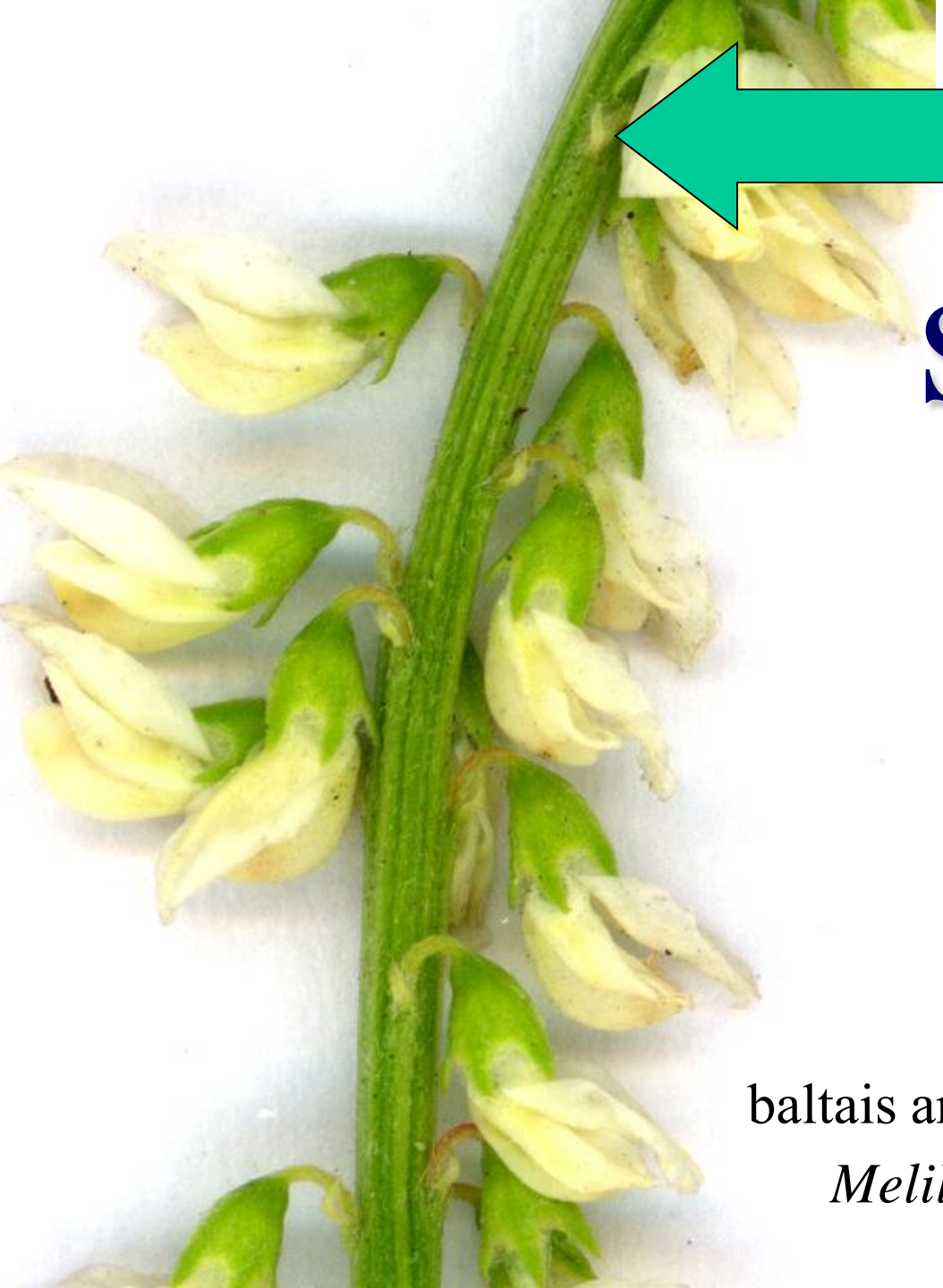

# *folia apicalia*

# seglapa

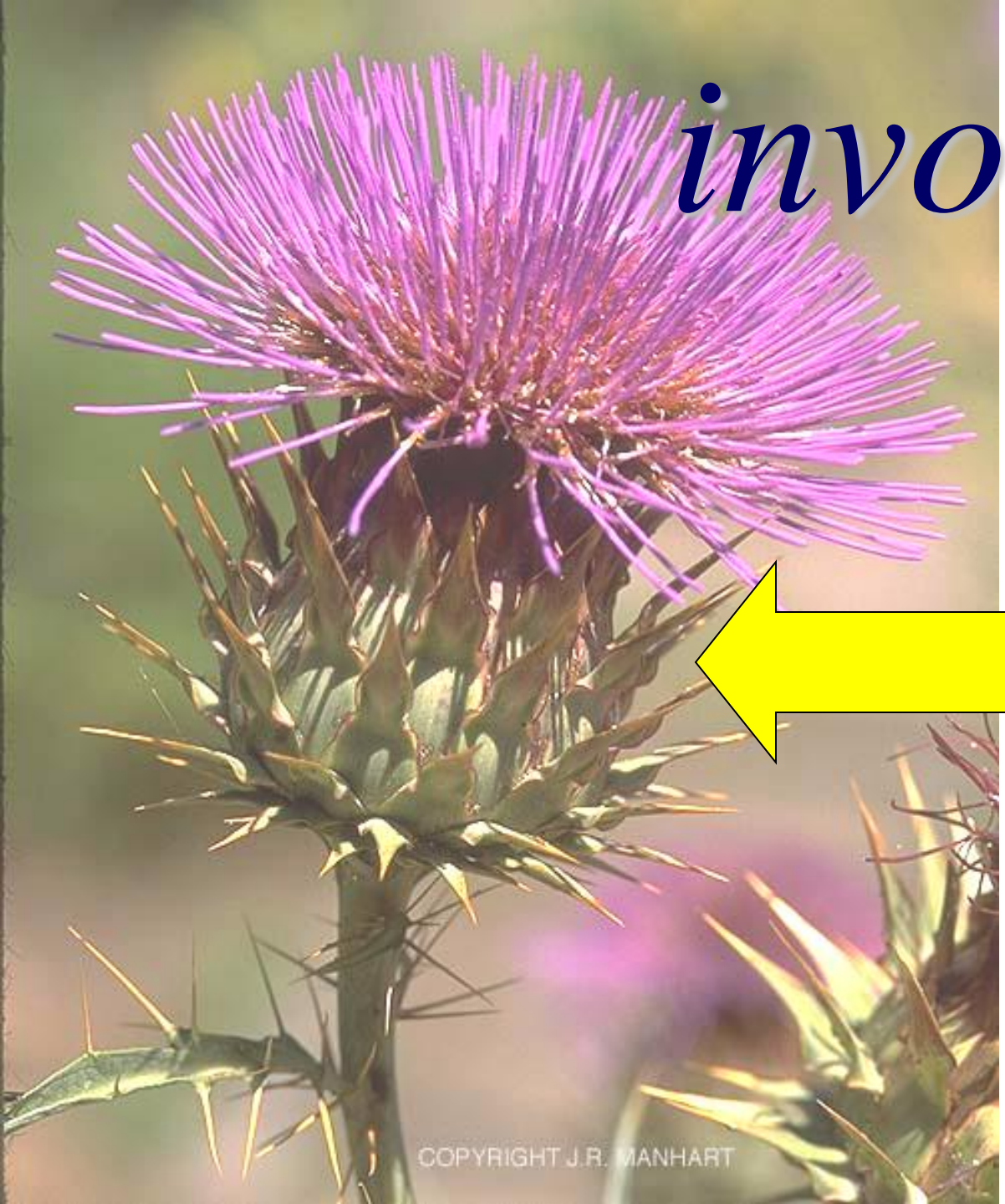

# *bractea*

baltais amoliņš

*Melilotus albus*

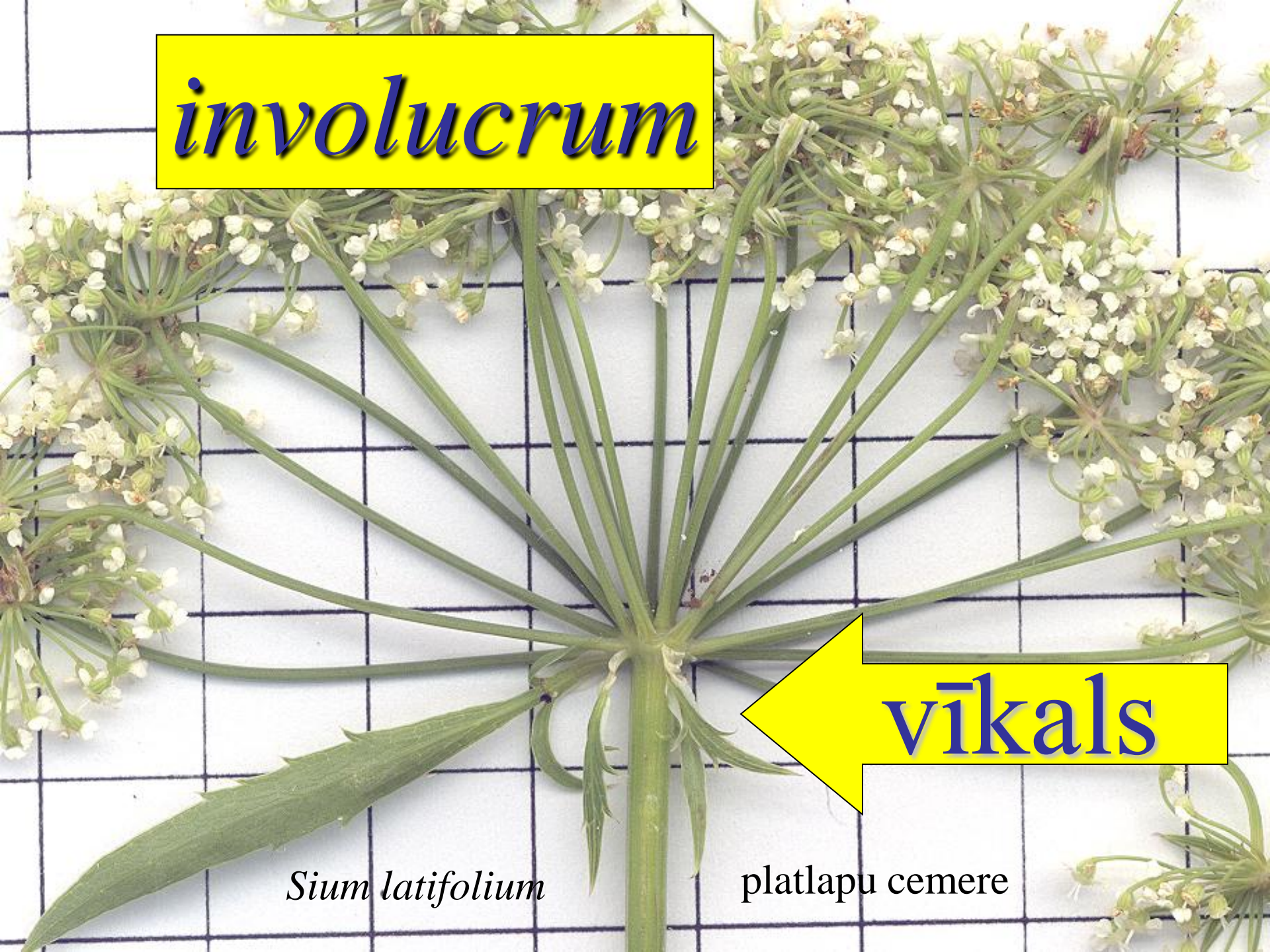

*involucrum*

vīkals

artišoks

*Cynara cardunculus*

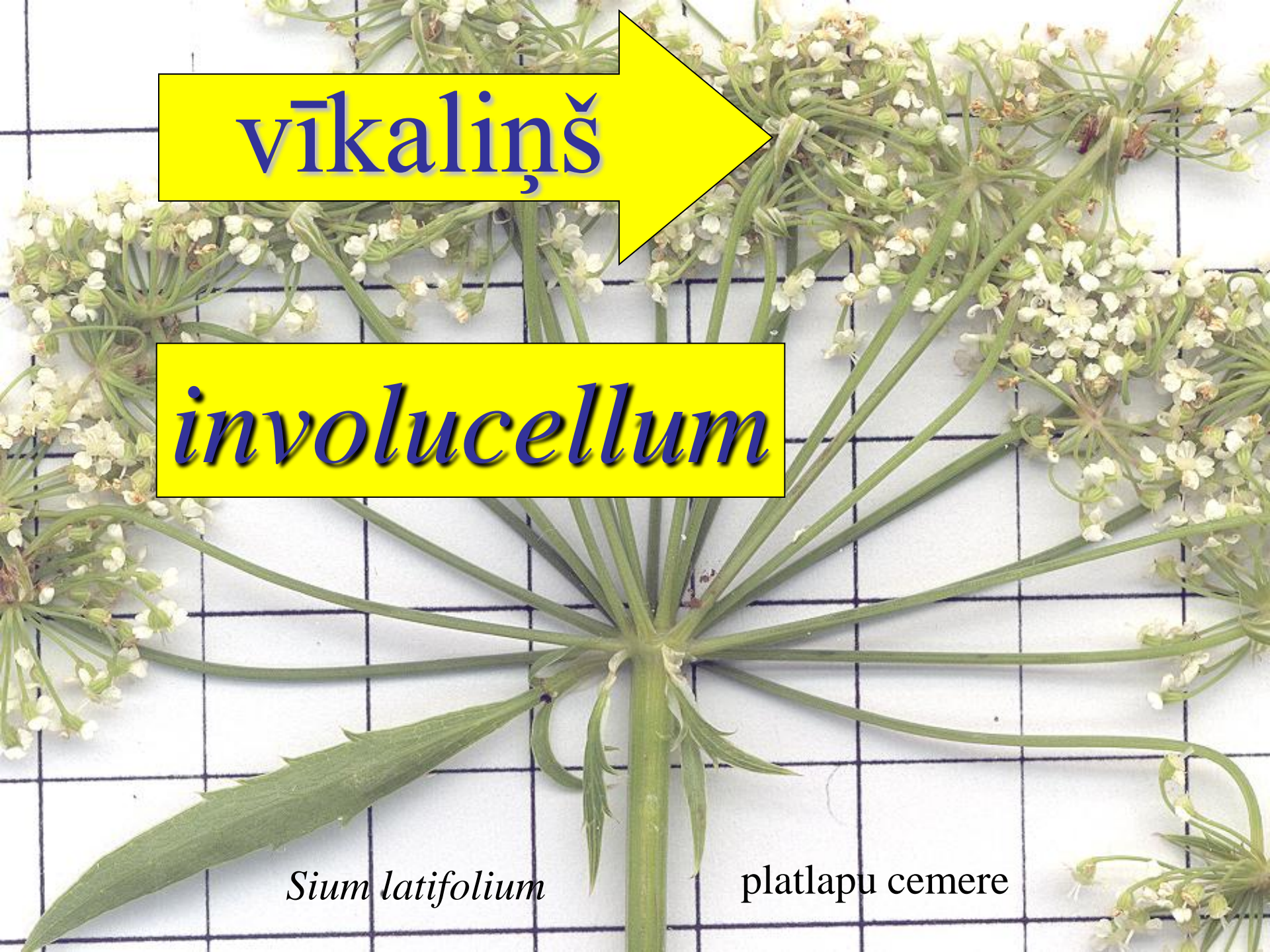

involucrum
vīkals
Sium latifolium
platlapu cemere

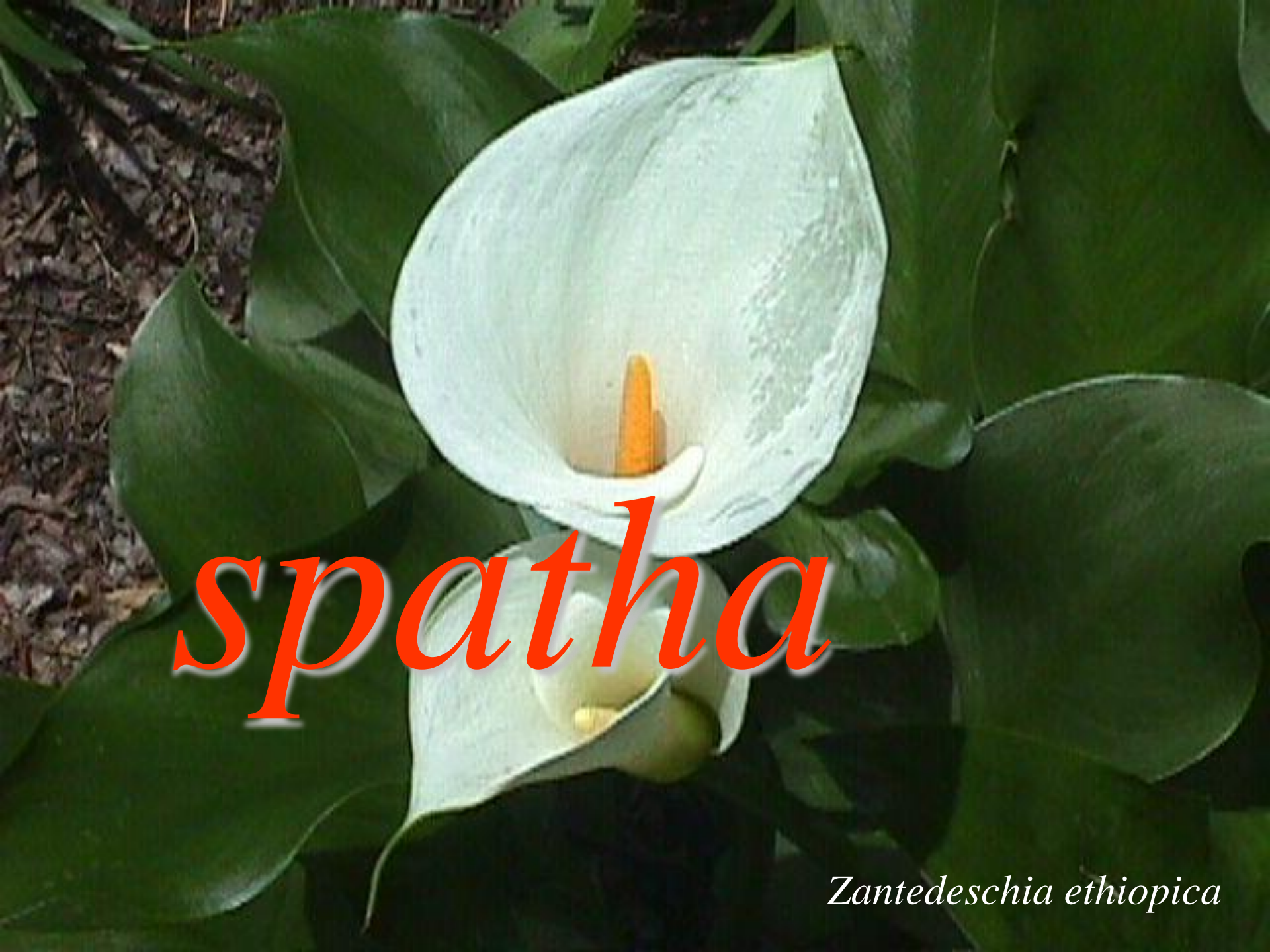

vīkaliņš
involucellum
*Sium latifolium*
platlapu cemere

spatha
Zantedeschia ethiopica

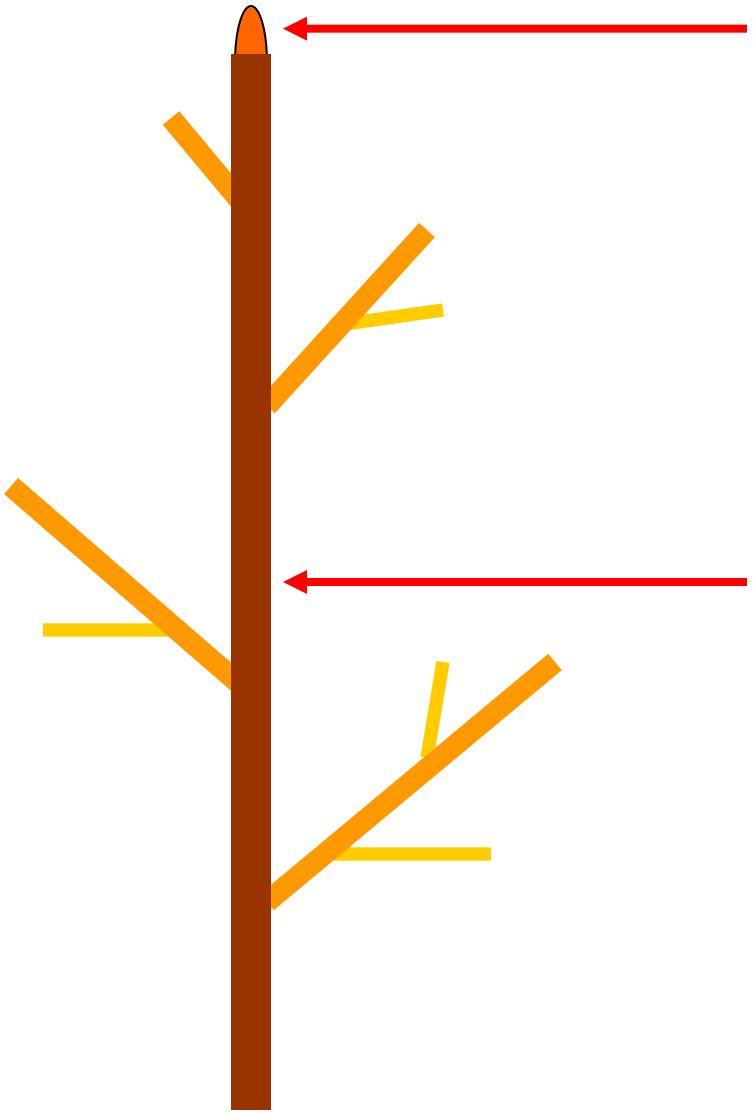

monopodiālās

ziedkopas

=

racemozās zk.

botriskās zk.

ķekaroņi

vienkāršie
ķekaroņi

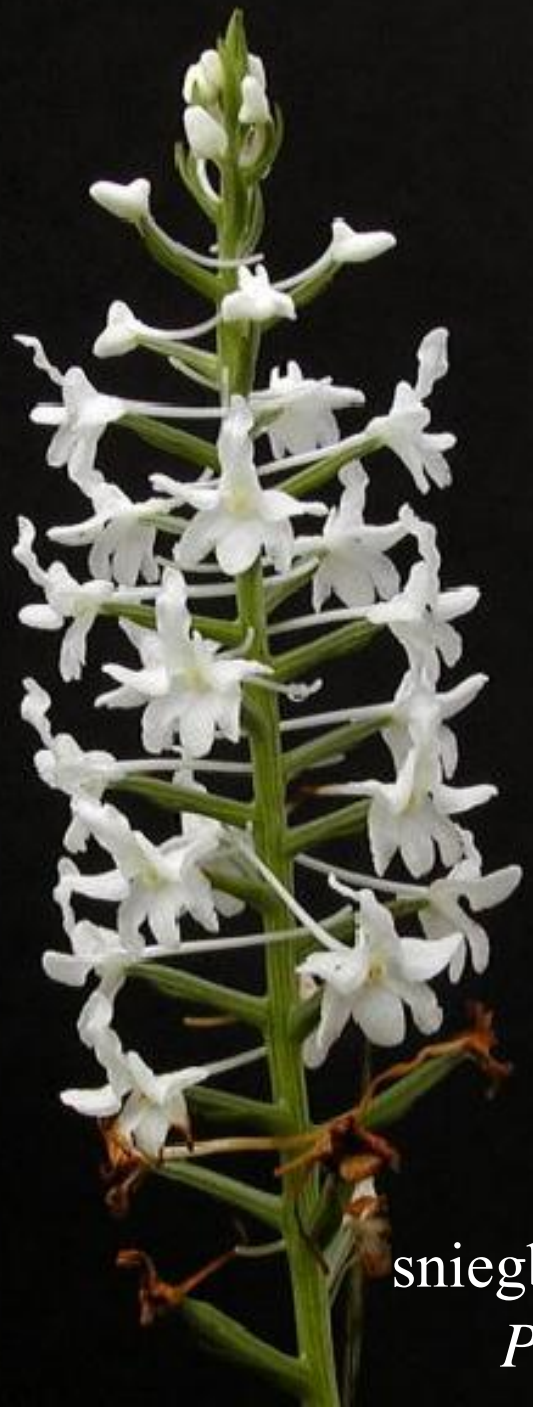

augšanas punkts

monopodijs

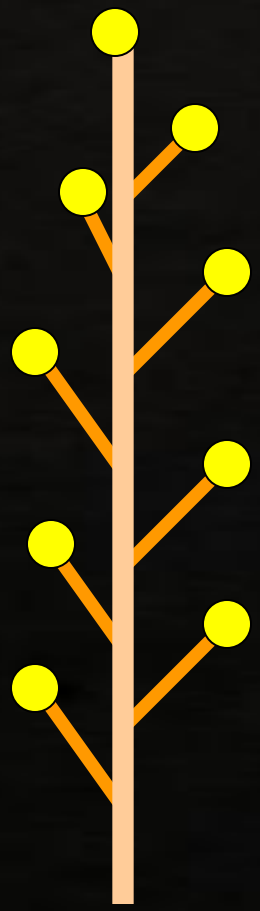

# ķekars

*racemus*

*botrys*

sniegbaltā naktsvijole

*Platanthera nivea*

# vairogs *corymbus*

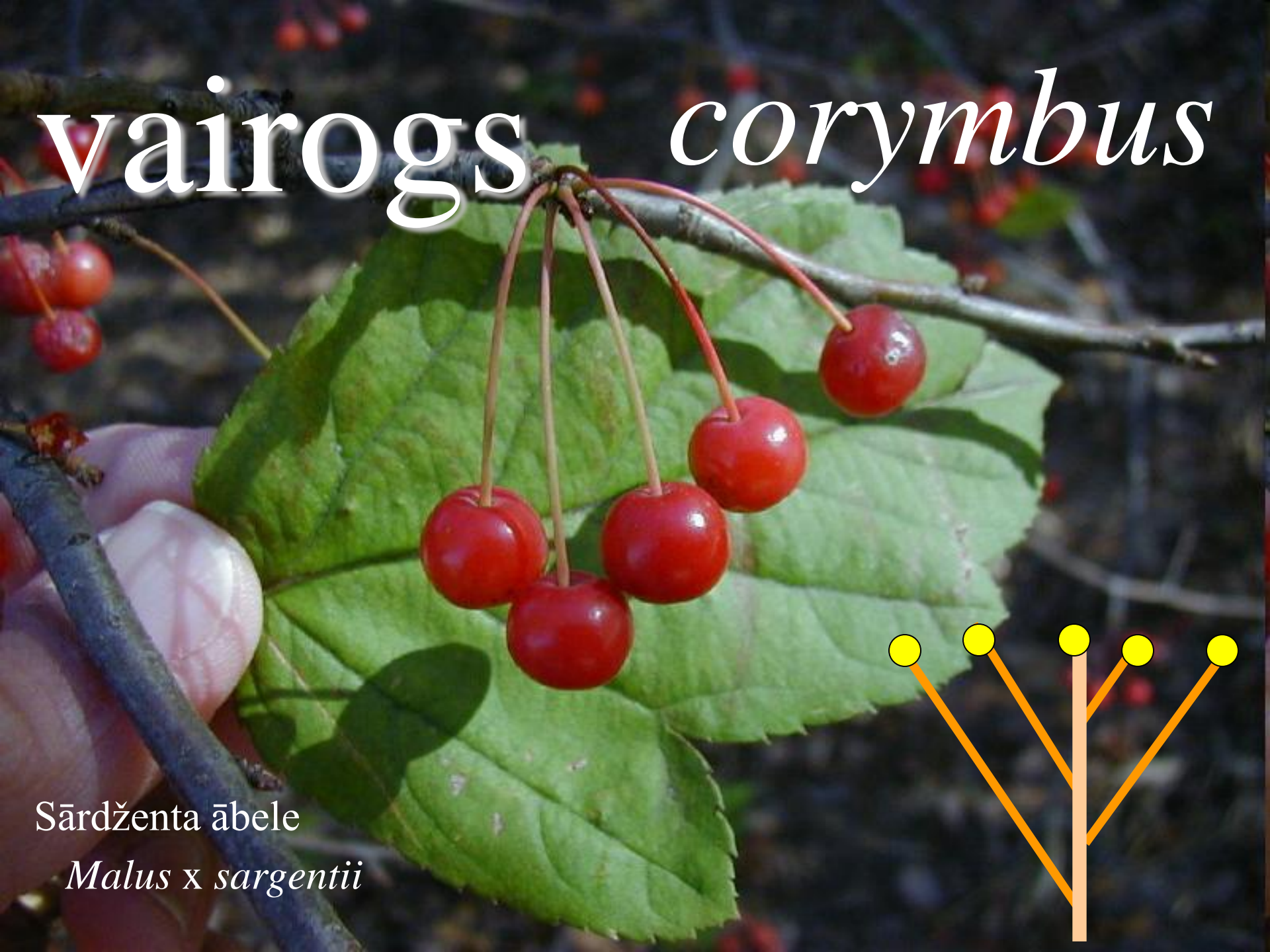

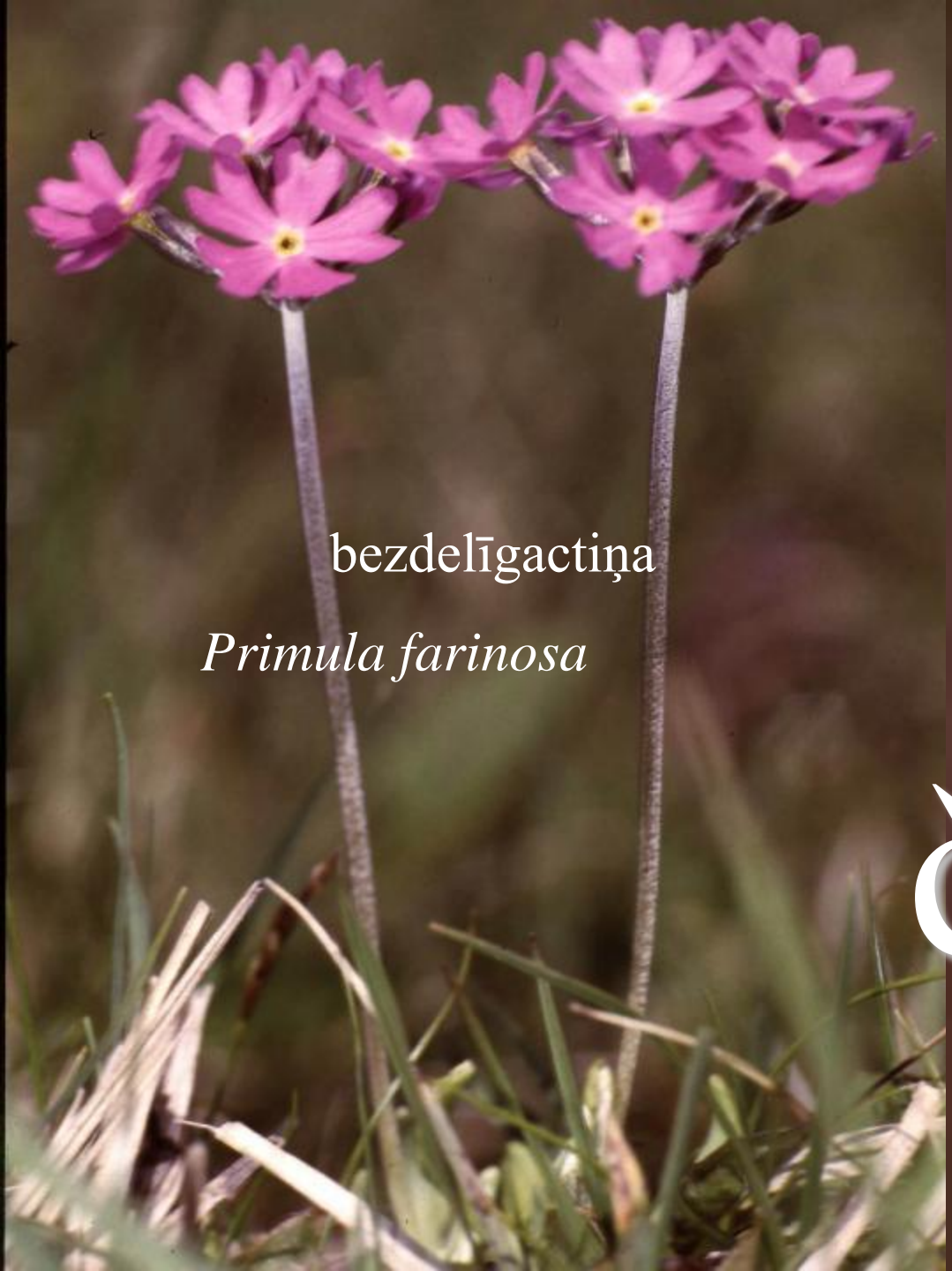

Sārdženta ābele

*Malus* x *sargentii*

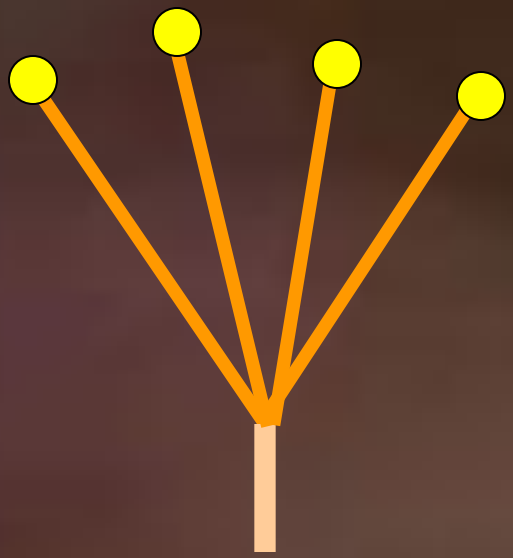

# čemurs

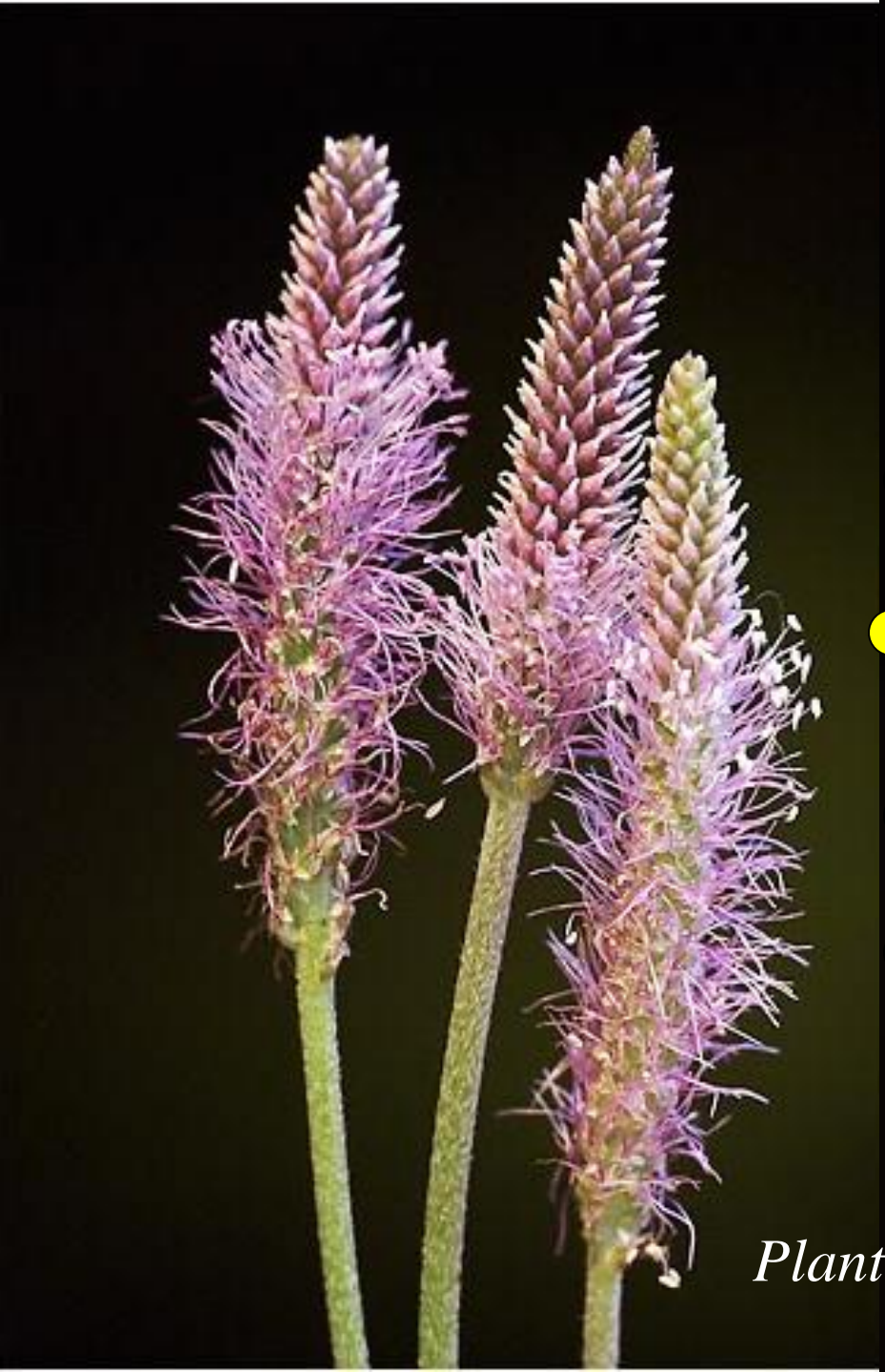

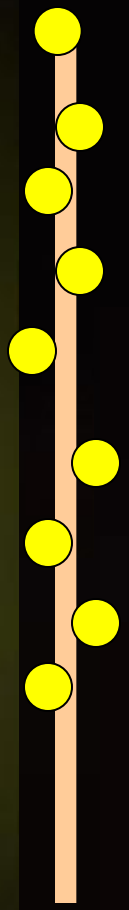

# *umbella*

# vārpa

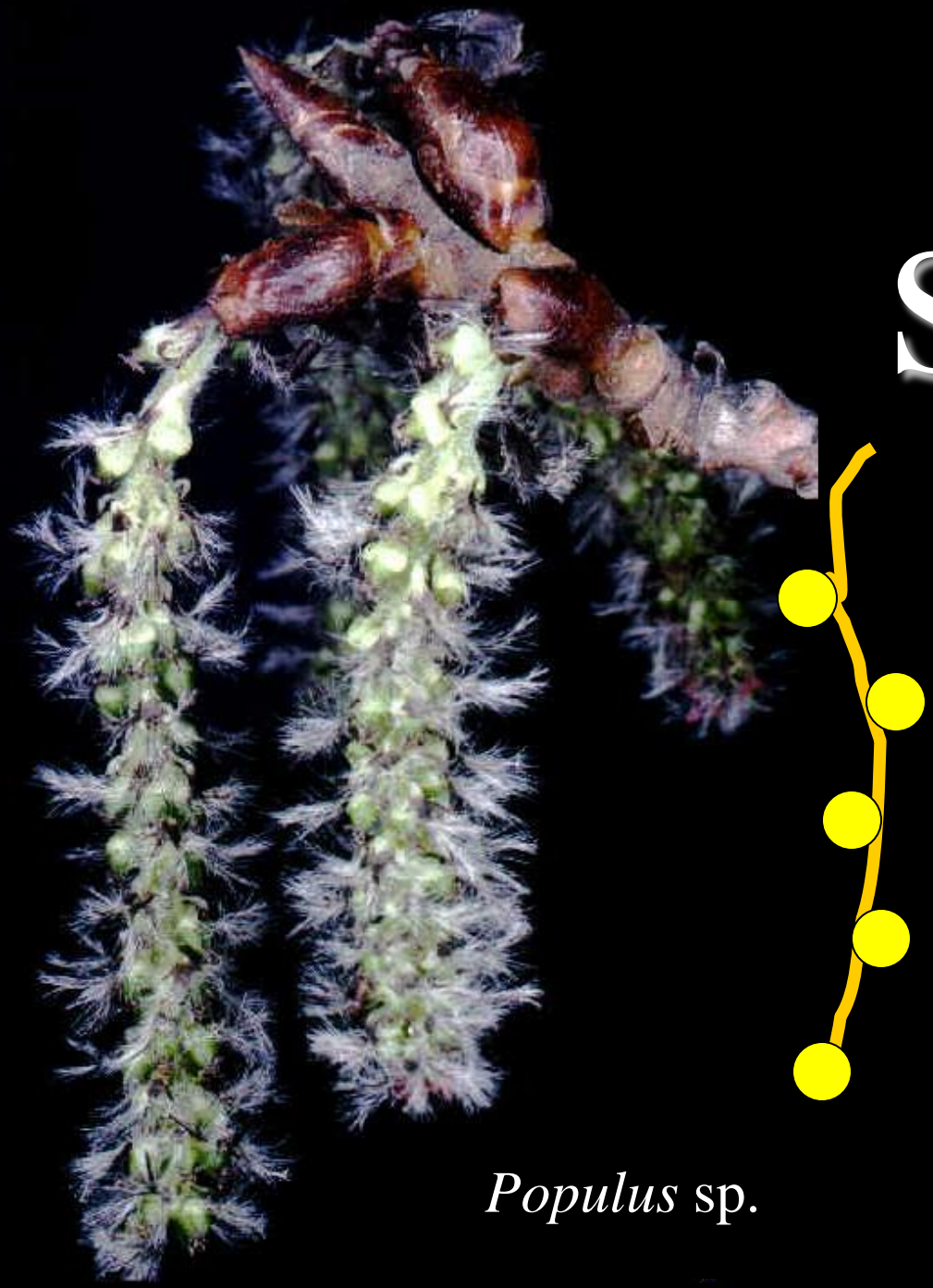

# *spica*

*Plantago media*

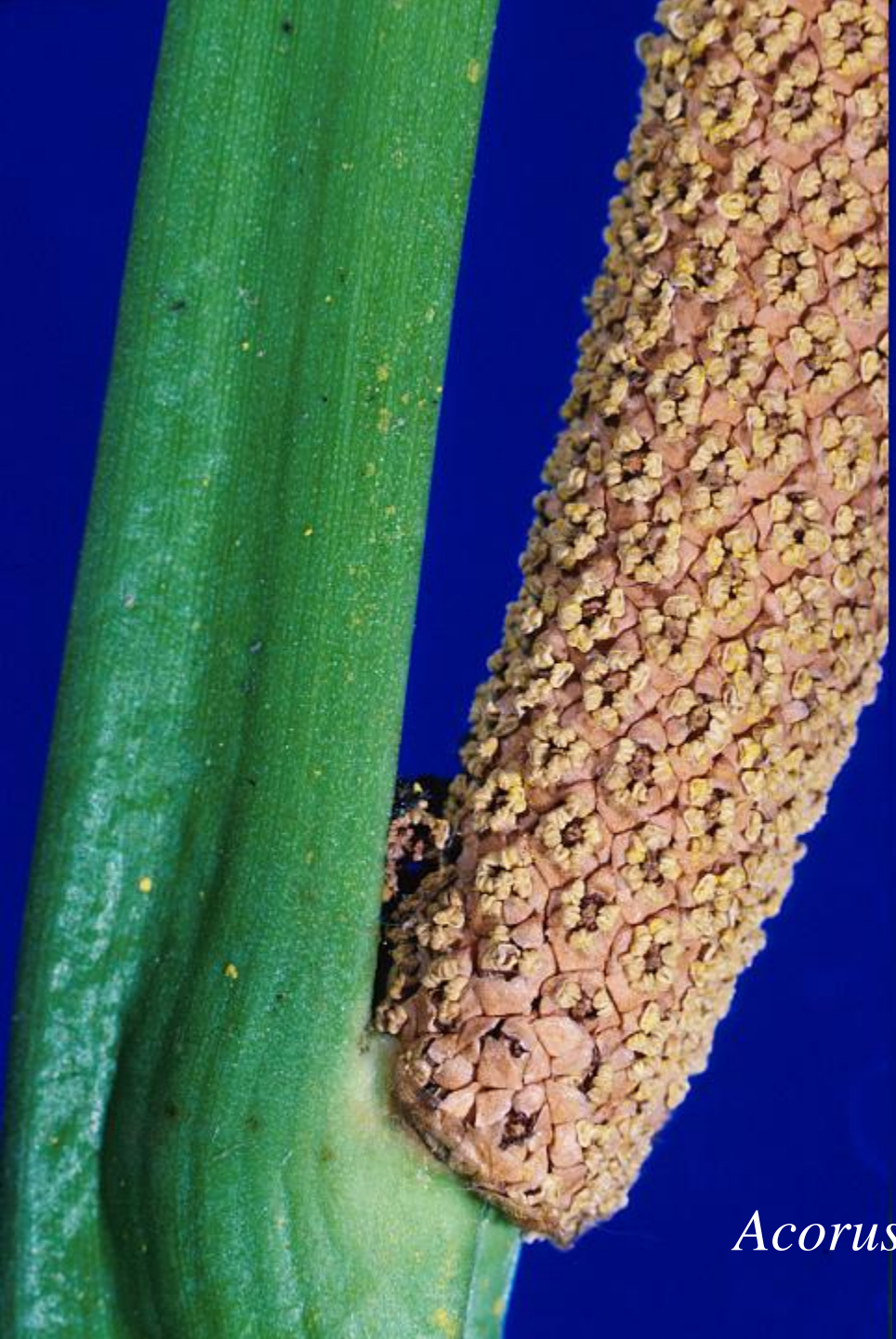

spurdze

*amentum*

*Populus* sp.

# vālīte

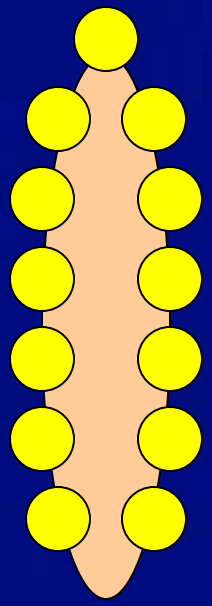

# *spadix*

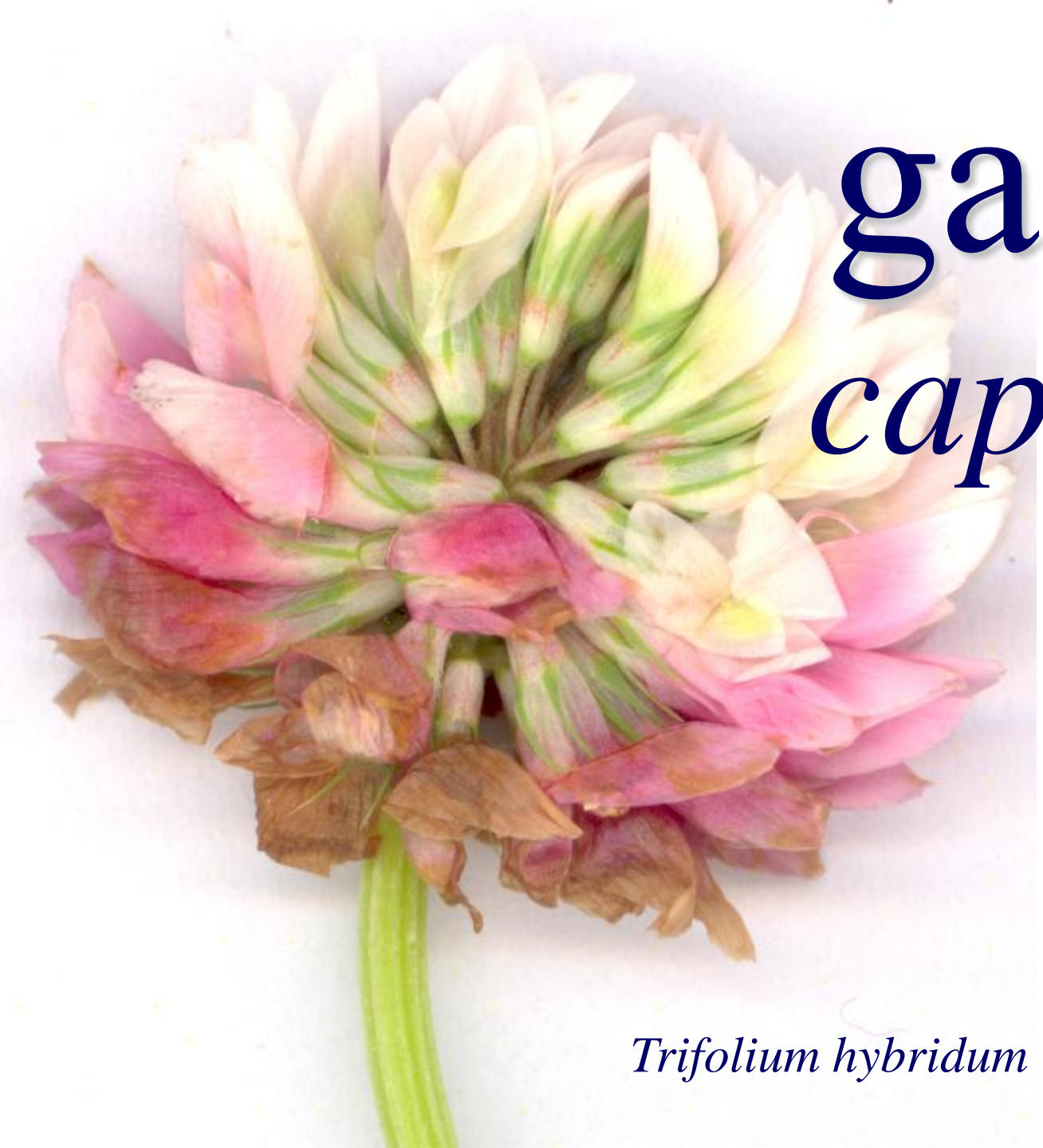

*Acorus calamus*

# galviņa

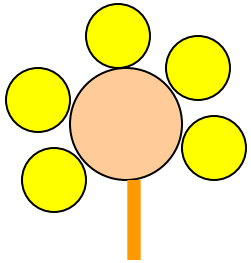

## *capitulum*

*Trifolium hybridum*

# kurvītis

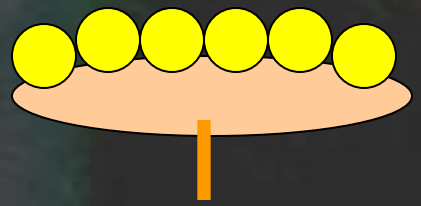

*calathidium*

*Matricaria recutita*

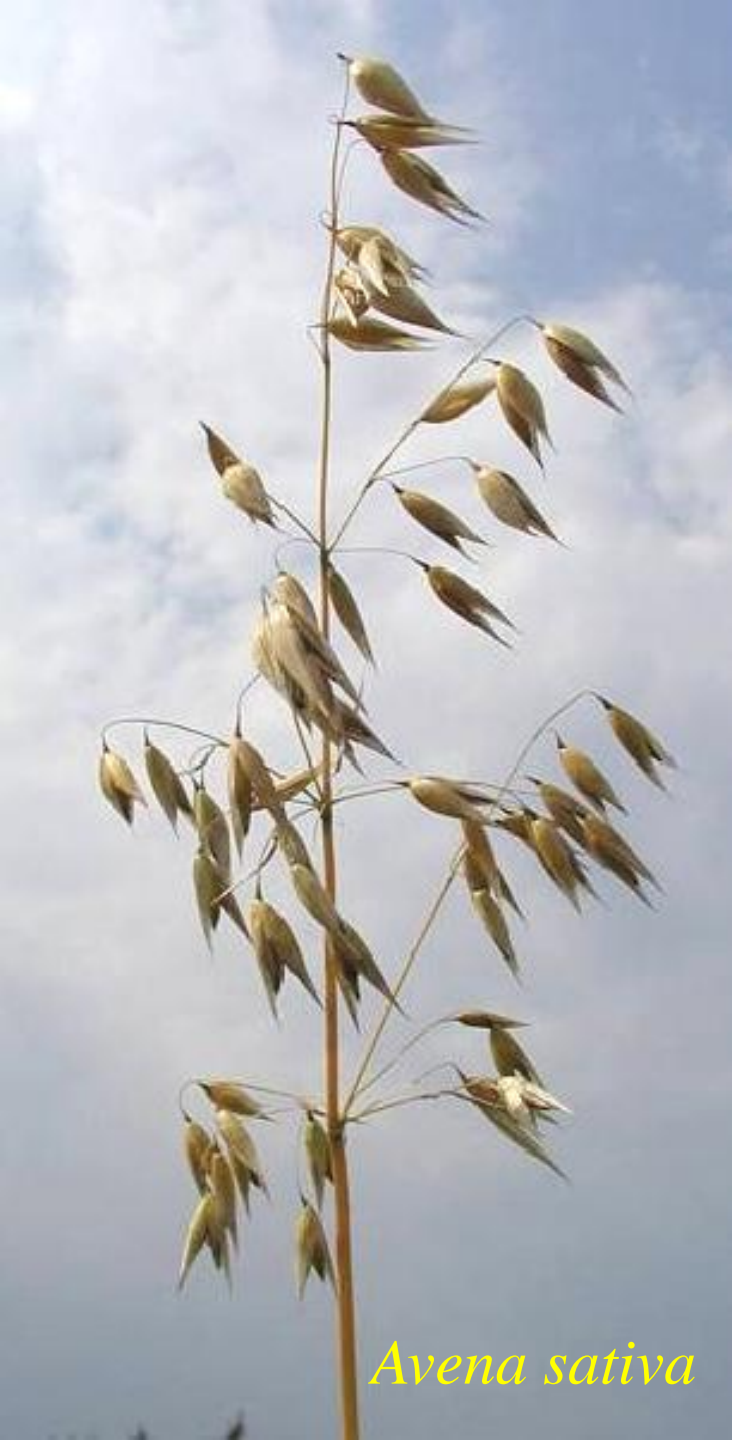

salikti
ķekaroņi

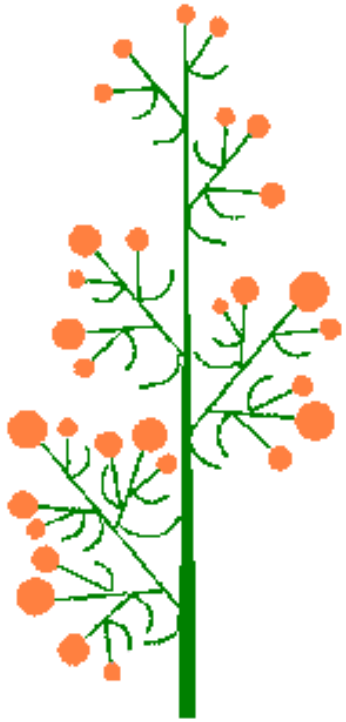

# skara *panicula*

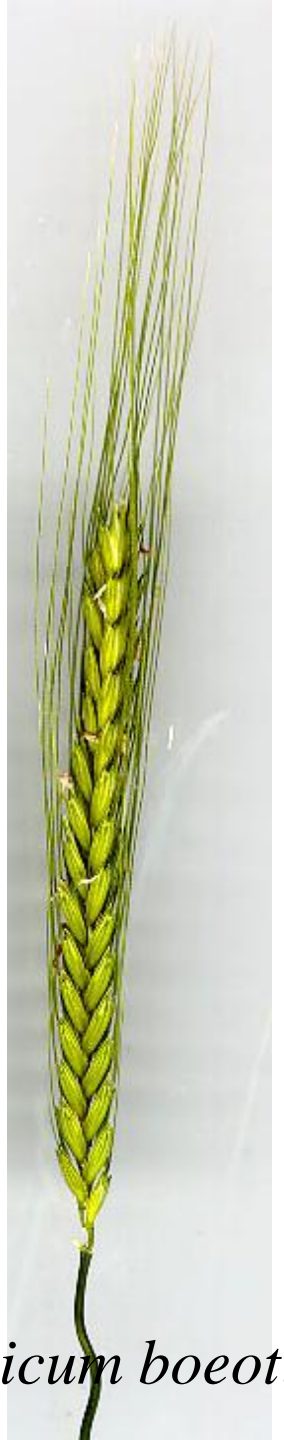

*Triticum boeoticum*

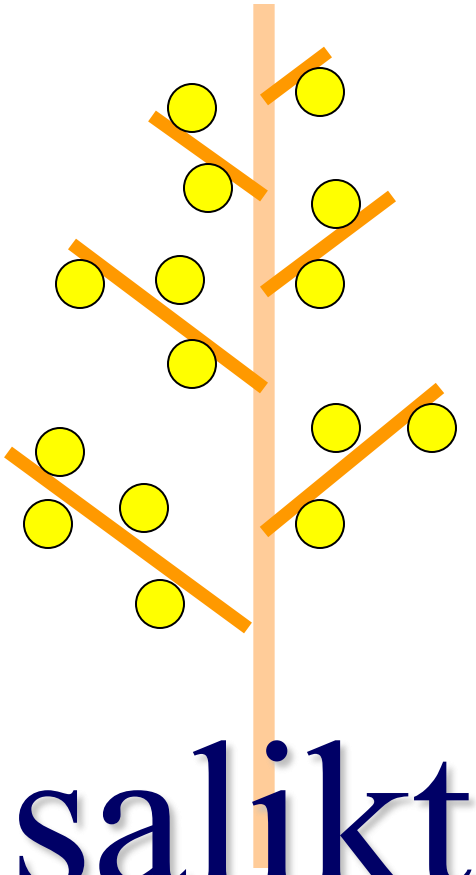

# salikta vārpa

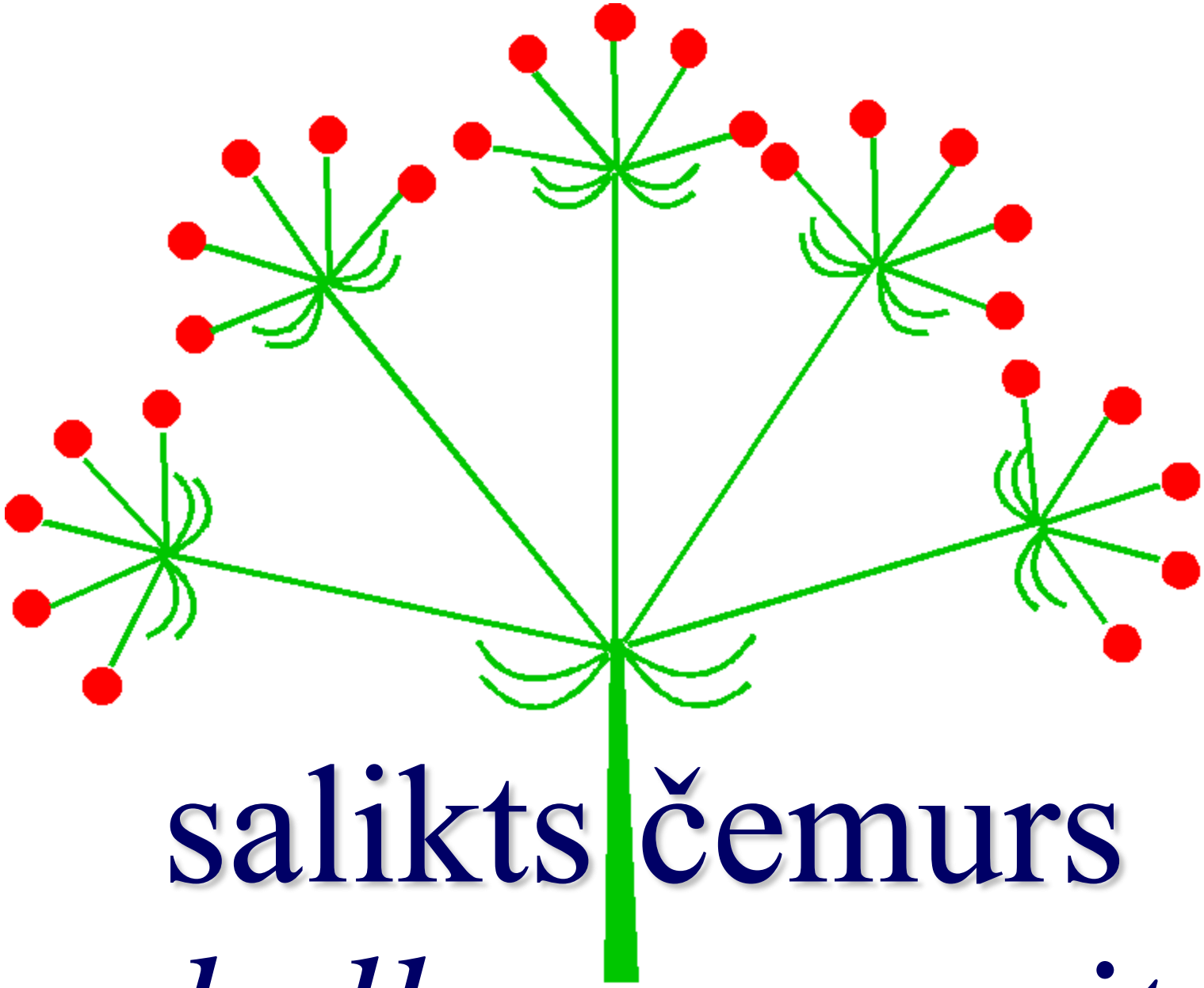

# *spica composita*

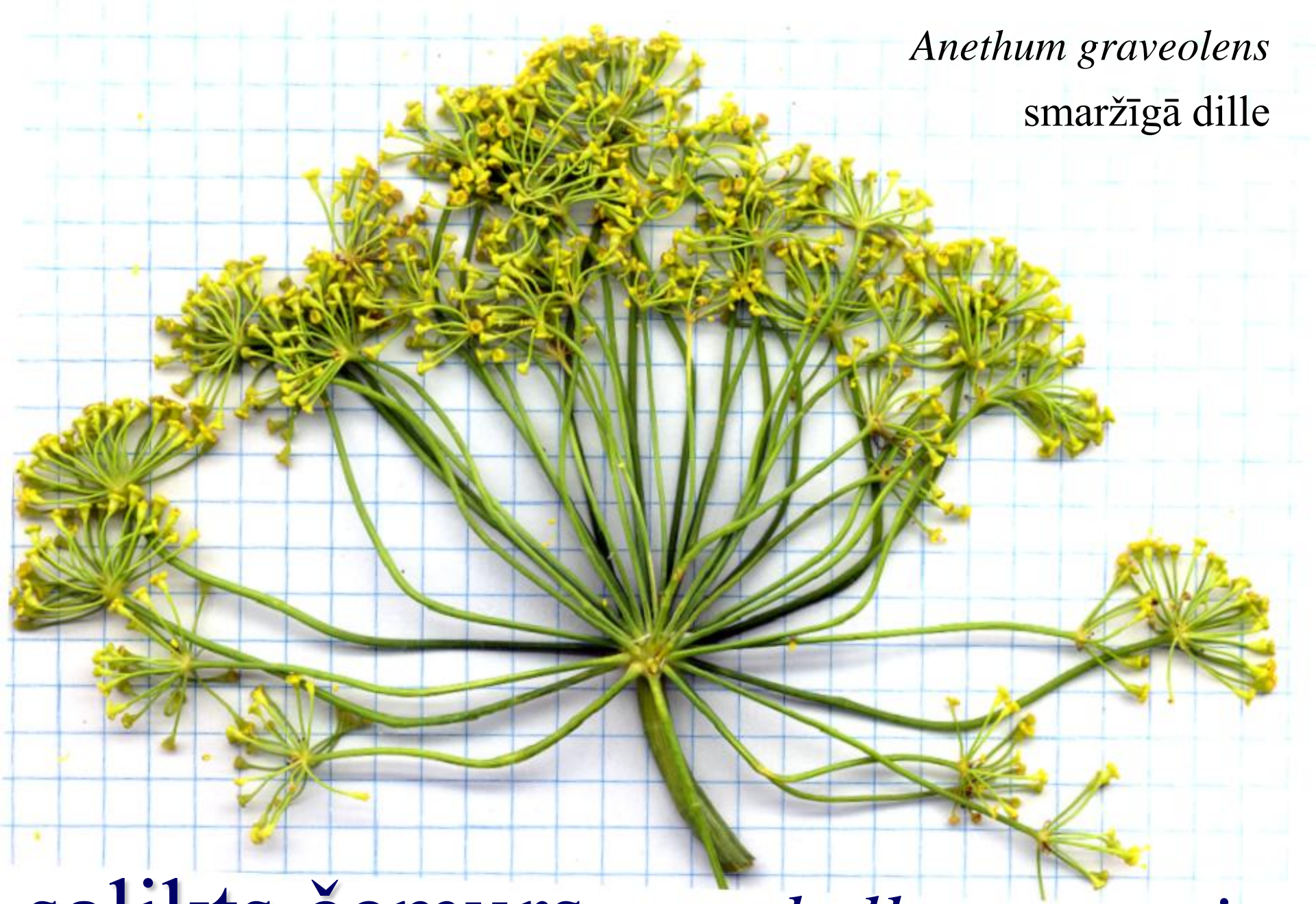

salikts čemurs

*umbella composita*

salikts čemurs *umbella composita*

simpodiālās

ziedkopas

=

cimozās

ziedkopas;

žuburoņi

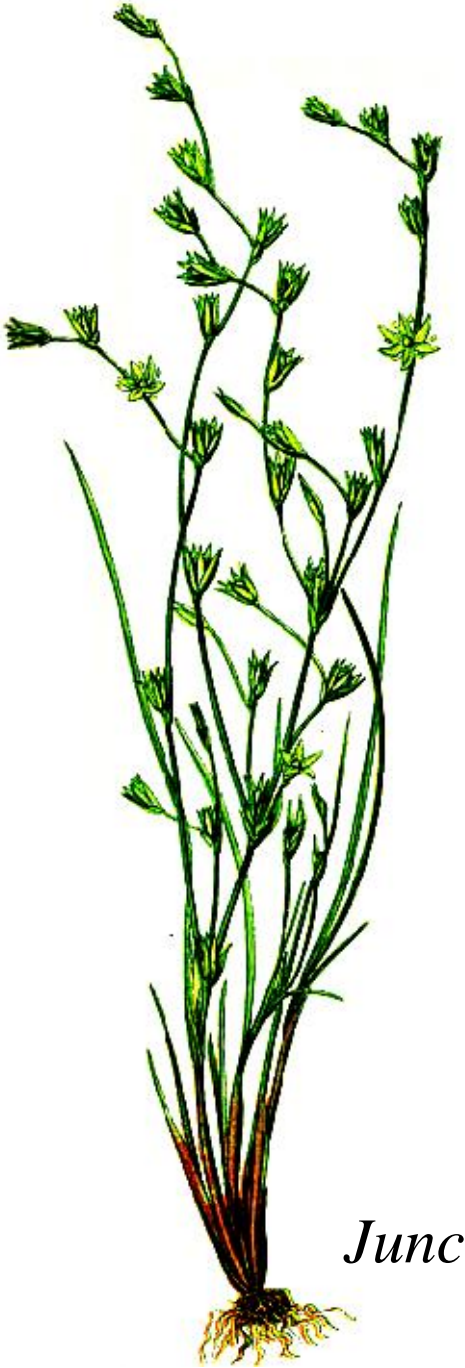

*Juncus bufonius*

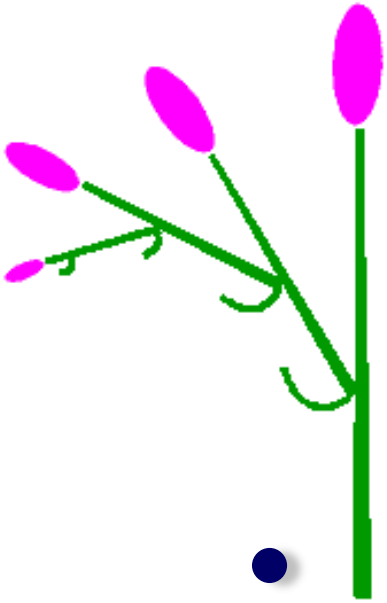

# sirpis

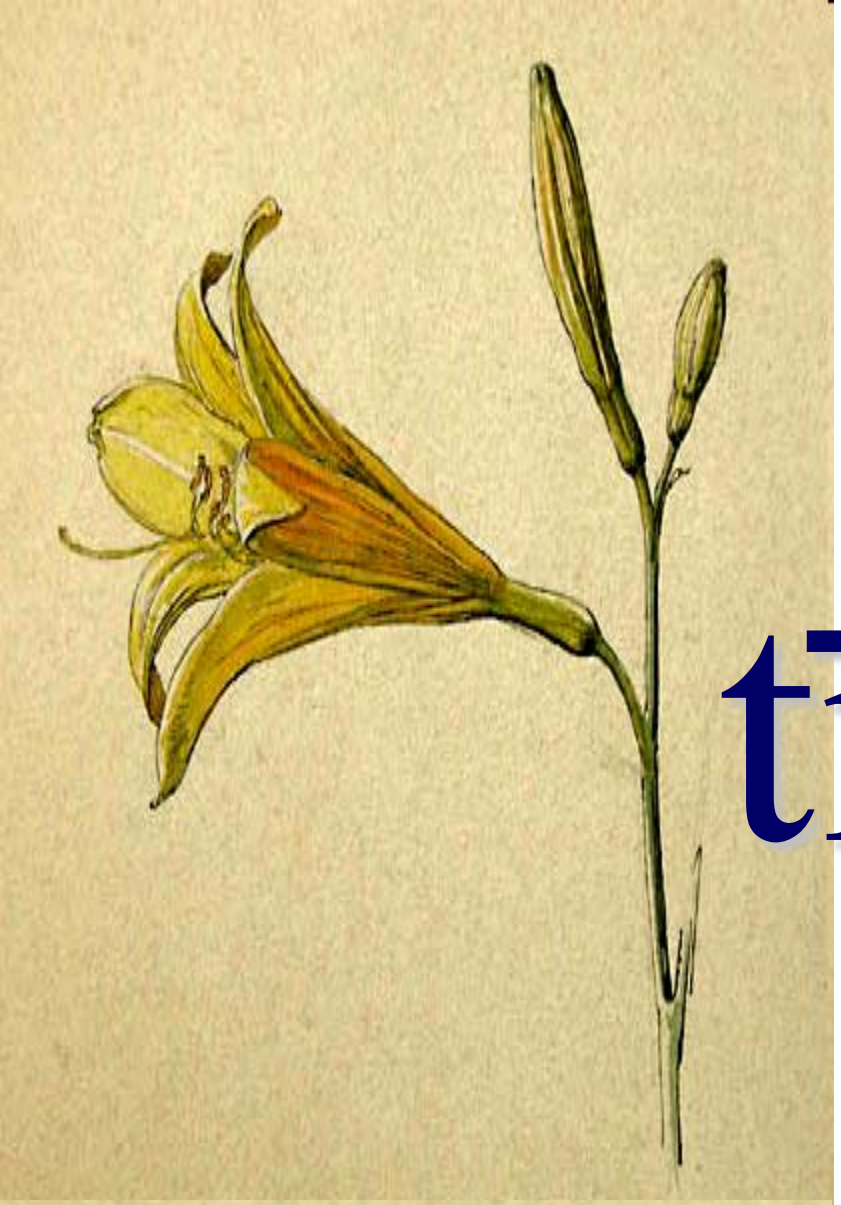

# *drepanium*

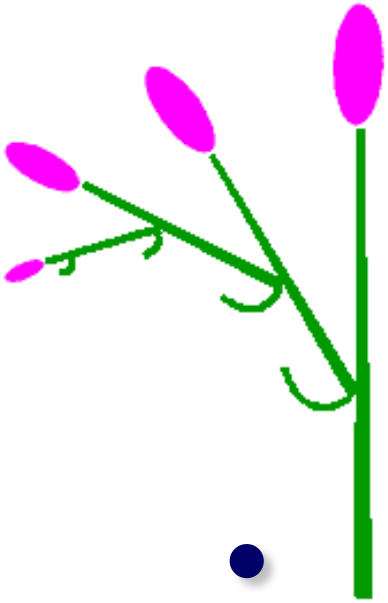

*Hemerocallis lilioasphodelus*

dzeltenā dienziede

# tīstenis

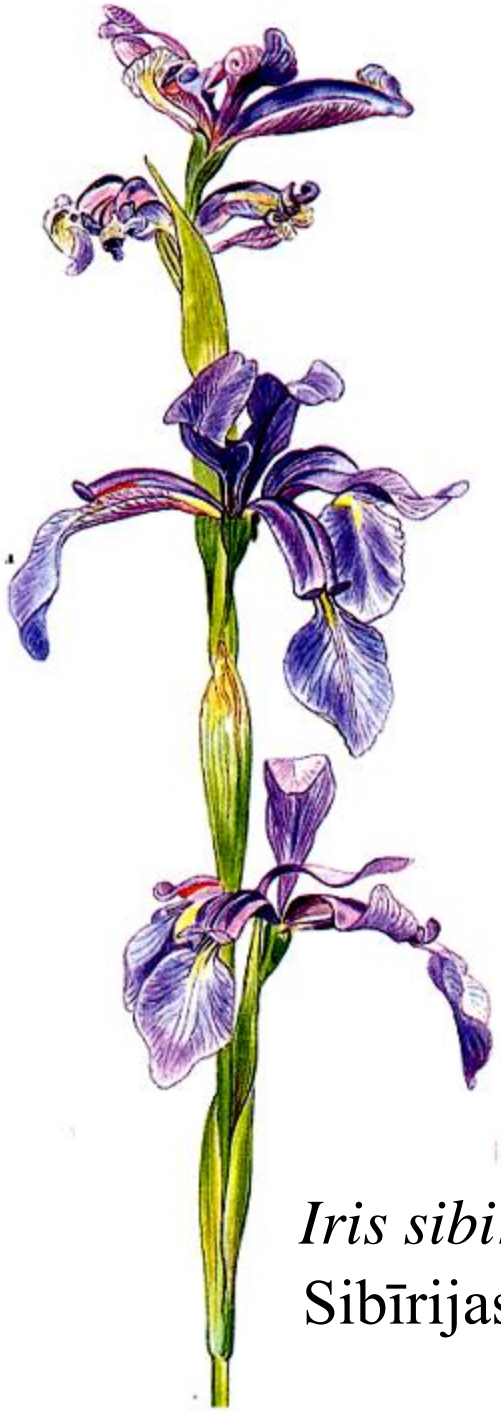

*bostryx*

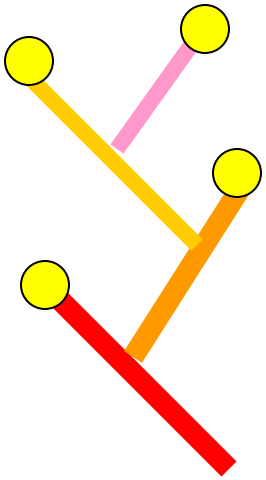

*Iris sibirica*
Sibīrijas skalbe

# vēdeklis

# *rhipidium*

# ritulis

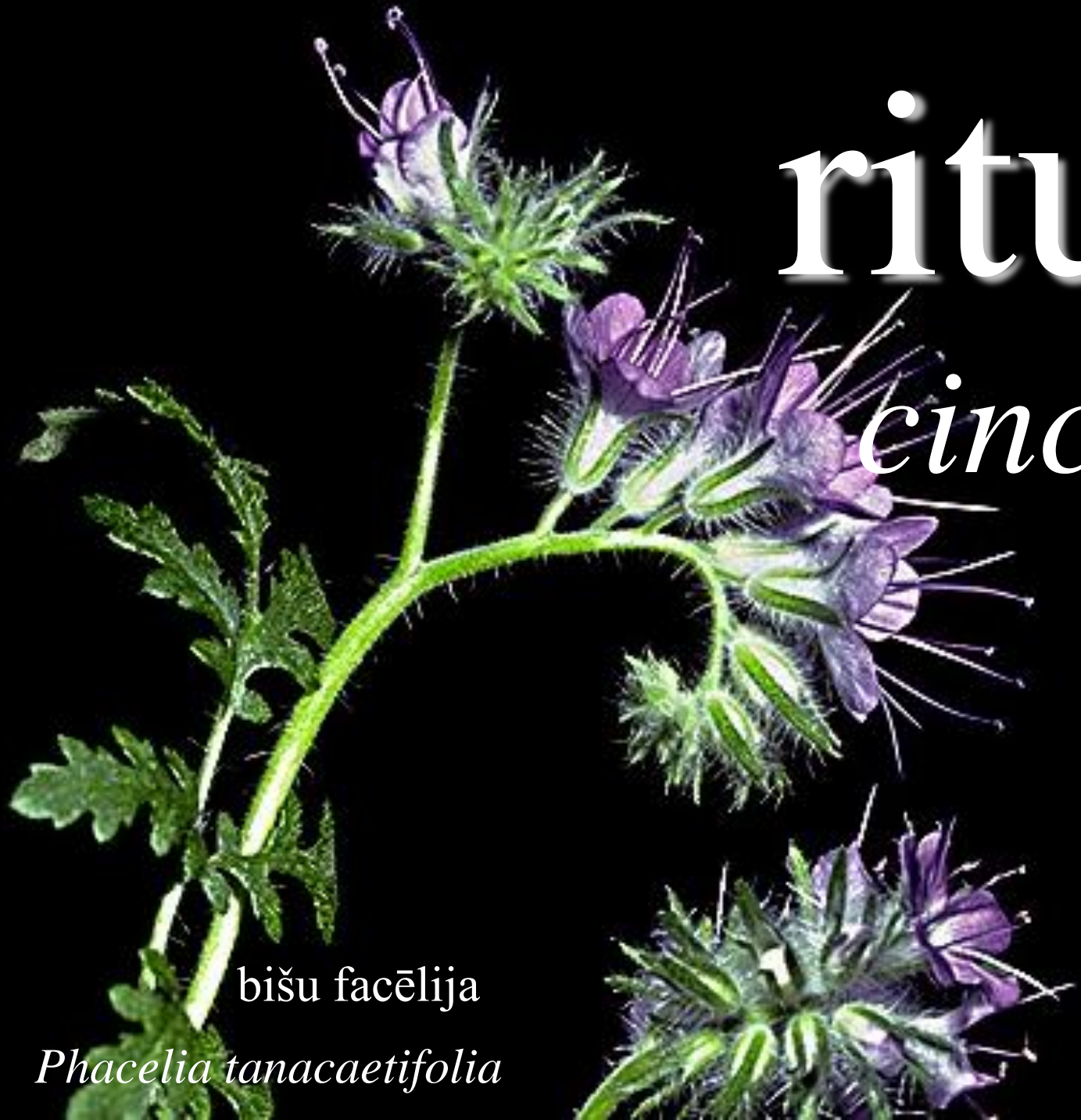

## *cincinnus*

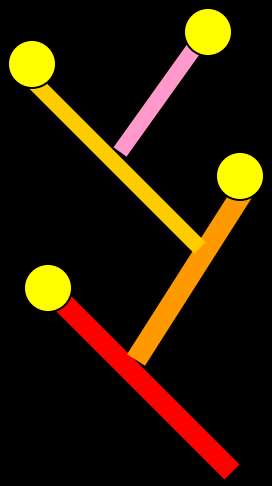

bišu facēlija

*Phacelia tanacaetifolia*

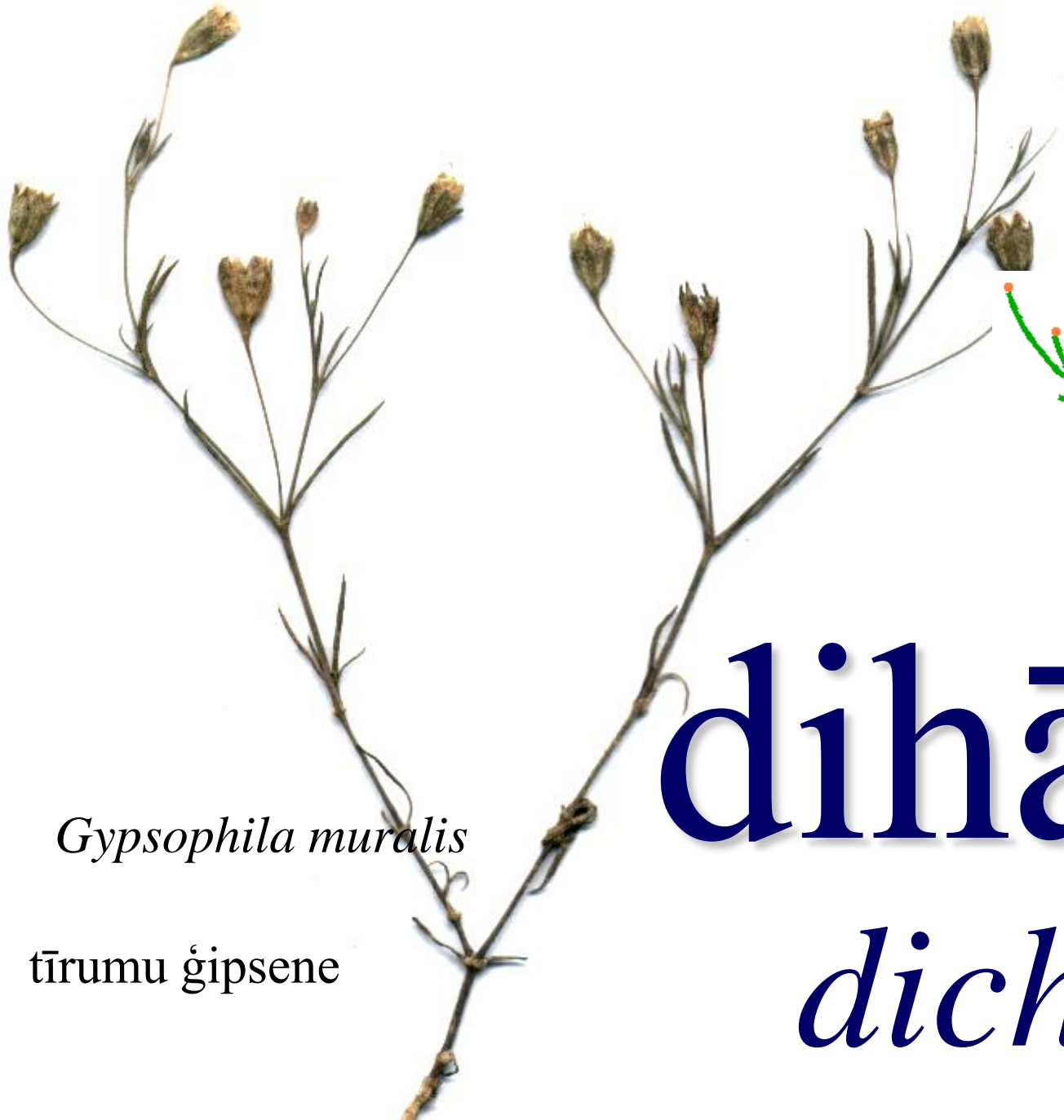

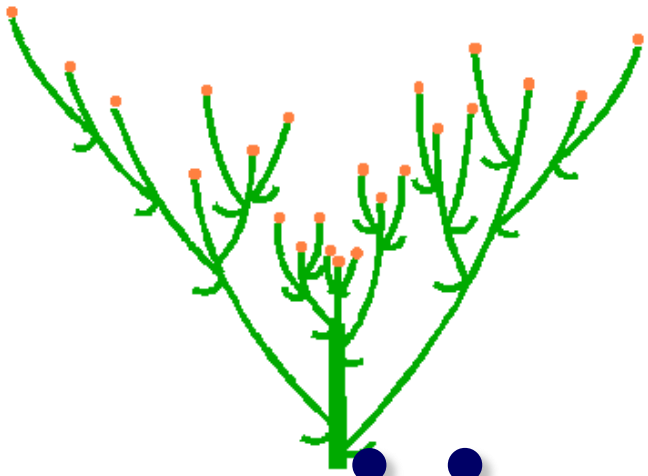

# dihāzijs

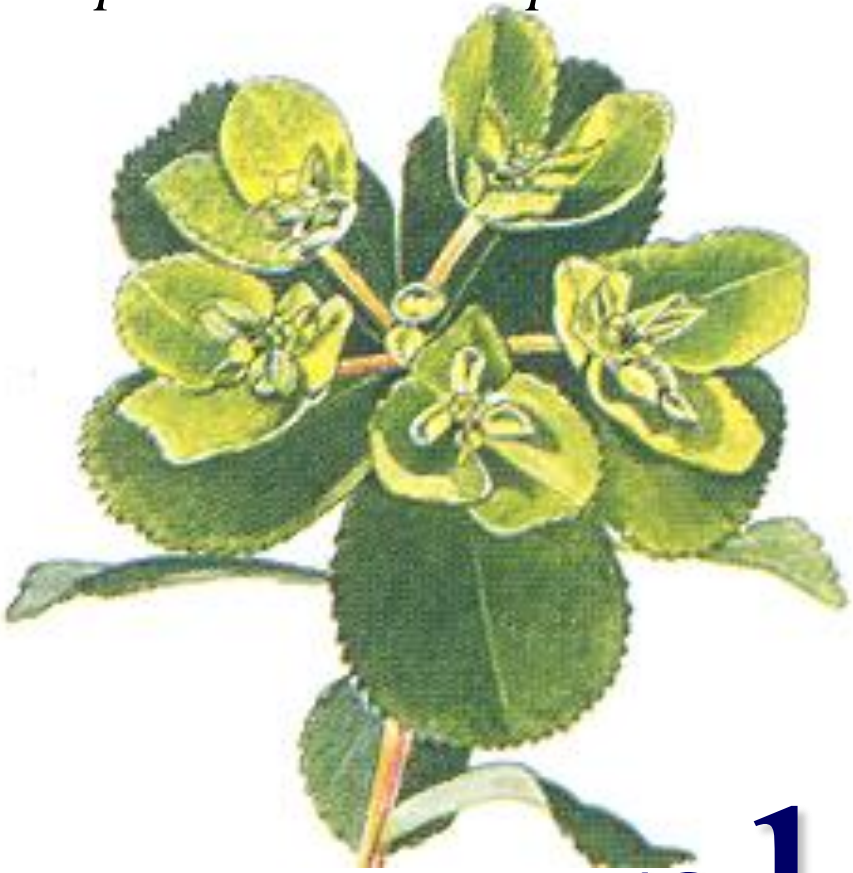

## *dichasium*

*Gypsophila muralis*

tīrumu ģipsene

*Euphorbia helioscopia*

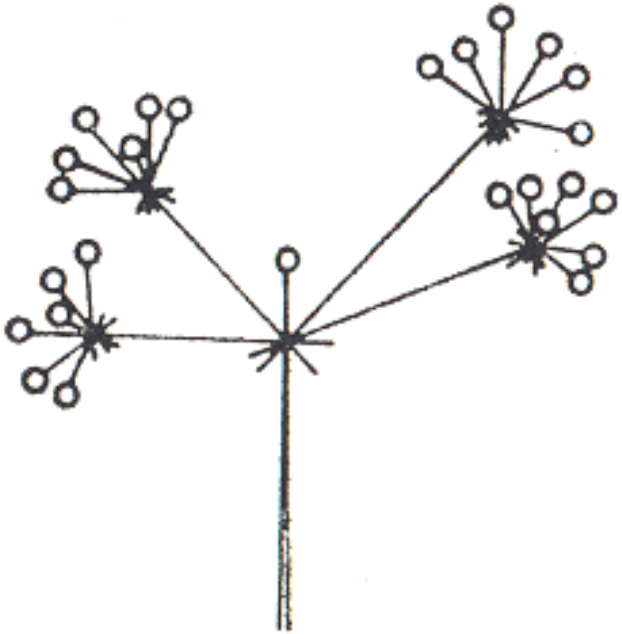

# pleiohāzijs

# *pleiochasium*

11.uzdevums. ZIEDKOPAS.
Ziedkopu shēmas papildiniet ar latviešu terminiem.

*INFLORESCENTIAE RACEMOSAE –*

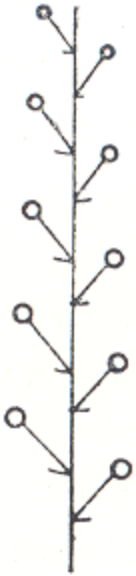

*racemus*

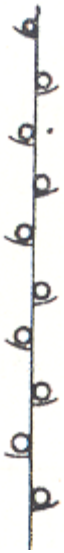

*spica*

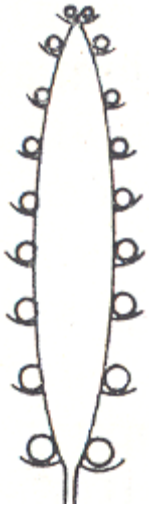

*spadix*

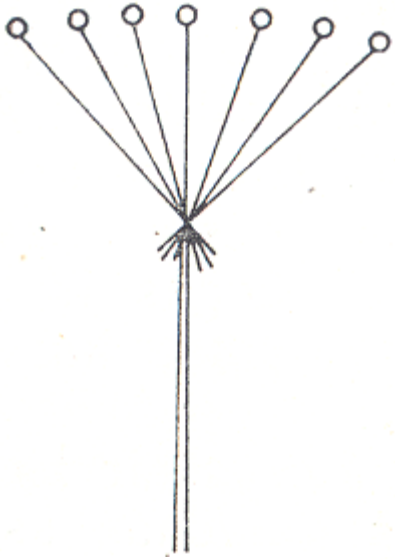

*umbella*

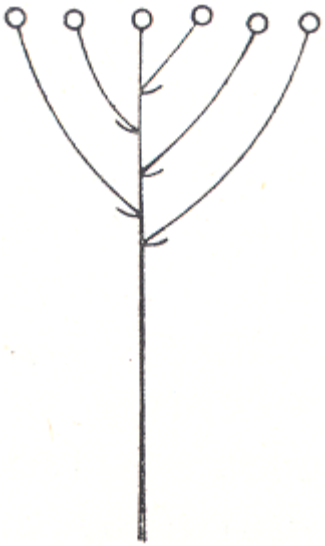

*corymbus*

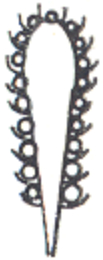

*capitulum*

turpinājums

## *INFLORESCENTIAE RACEMOSAE –*

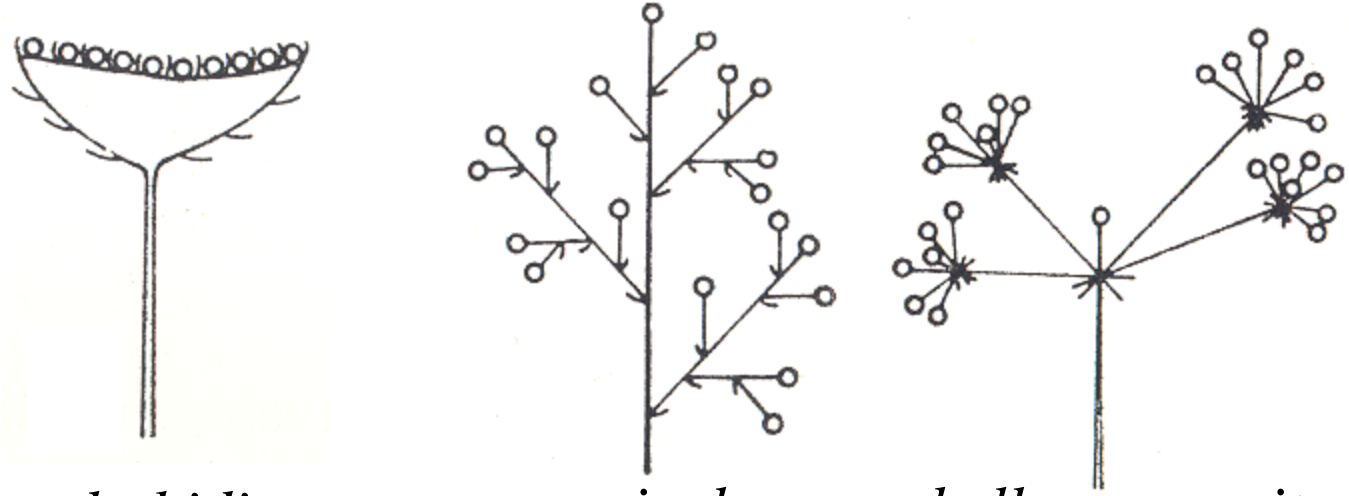

*calathidium* *panicula* *umbella composita*

turpinājums

# 11.uzdevums. ZIEDKOPAS. (turpinājums)

## *INFLORESCENTIAE CYMOSAE –*

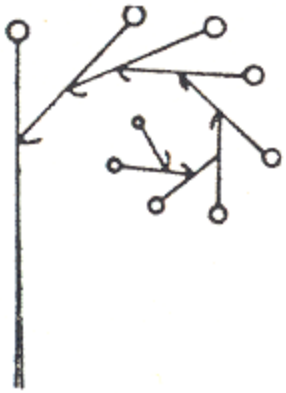

*drepanium*

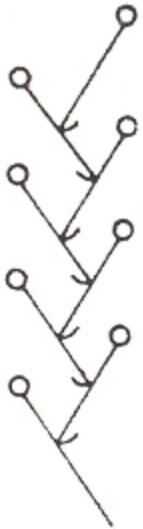

*rhipidium*

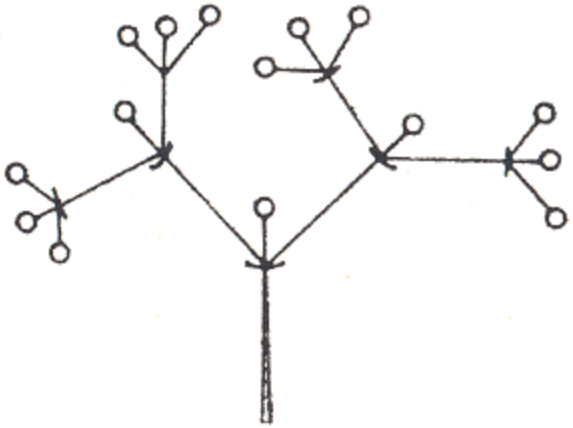

*dichasium*

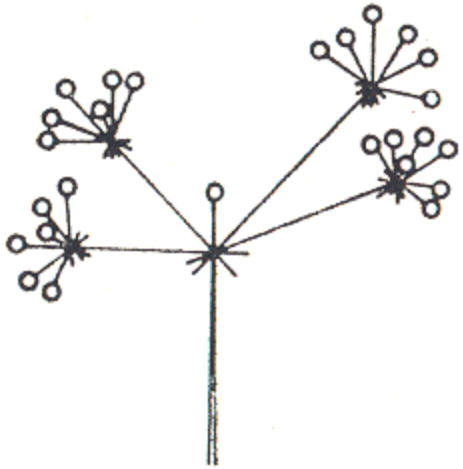

*pleiochasium*

12.

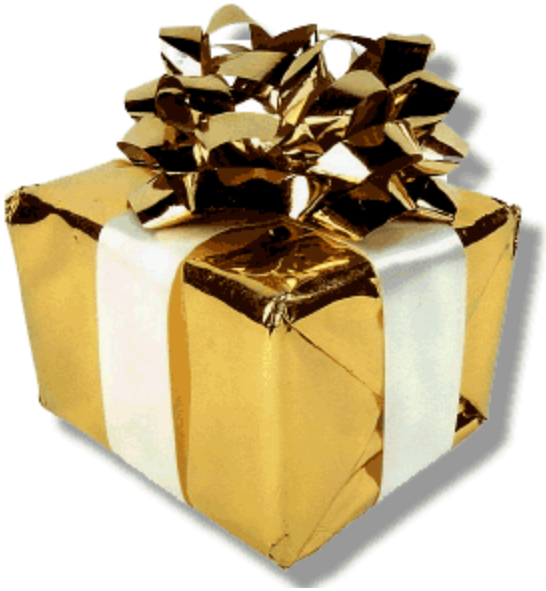

uzdevums. ZIEDKOPAS.

Nosakiet saņemto paraugu ziedkopas tipus. Uzzīmējiet ziedkopu shēmas. Sameklējiet tīklā šo sugu ziedkopas attēlus. Perakstiet augu latīņu un latviešu nosaukumus. Noskaidrojiet augu dzimtas.

dāvana

# Konspekts_ziedkopa.pdf